МИНОБРНАУКИ РОССИИ
ФЕДЕРАЛЬНОЕ ГОСУДАРСТВЕННОЕ БЮДЖЕТНОЕ ОБРАЗОВАТЕЛЬНОЕ УЧРЕЖДЕНИЕ ВЫСШЕГО ОБРАЗОВАНИЯ
«ВОРОНЕЖСКИЙ ГОСУДАРСТВЕННЫЙ УНИВЕРСИТЕТ»
(ФГБОУ ВО «ВГУ»)

УТВЕРЖДАЮ

Заведующий кафедрой
управления и экономики фармации

_____ Е.Е. Чупандина
24.05.2023 г.

РАБОЧАЯ ПРОГРАММА УЧЕБНОЙ ДИСЦИПЛИНЫ
Б1.О.10 Прикладная биостатистика

1. Код и наименование специальности: 33.05.01 Фармация

2. Направленность (профиль): Фармация

3. Квалификация выпускника: провизор

4. Форма обучения: очная

5. Кафедра, отвечающая за реализацию дисциплины: управления и экономики фармации

6. Составители программы: Черникова Анастасия Сергеевна, кандидат физико-математических наук; Протасова Ирина Валентиновна, кандидат химических наук, доцент

7. Рекомендована: Научно-методическим советом фармацевтического факультета (протокол №1500-06-03 от 24.04.2023)

_____
отметки о продлении

8. Учебный год: 2023-2024 **Семестр:** 2

9. Цели и задачи учебной дисциплины

Целью освоения учебной дисциплины является формирование знаний, умений и навыков студентов в области медицинской статистики при проведении исследований и решении профессиональных задач.

Задачи учебной дисциплины:

- приобретение студентами теоретических знаний в области статистических методов обработки различных видов информации из профессиональной сферы;
- формирование умений:
  - применять математические методы и осуществлять математическую обработку данных, полученных в ходе разработки лекарственных средств, а также исследований и экспертизы лекарственных средств, лекарственного растительного сырья и биологических объектов;
  - использования специализированного программного обеспечения для математической обработки данных наблюдений и экспериментов при решении задач профессиональной деятельности;
- анализировать с использованием статистического аппарата фармацевтическую информацию и принимать управленческие решения в профессиональной сфере;
- проведения научных исследований согласно статистическим требованиям достоверности и публичного представления результатов.

10. Место учебной дисциплины в структуре ООП: обязательная часть Блока 1

11. Планируемые результаты обучения по дисциплине (знания, умения, навыки), соотнесенные с планируемыми результатами освоения образовательной программы (компетенциями) и индикаторами их достижения:

Код	Название компетенции	Код	Индикатор	Планируемые результаты обучения
ОПК-1	Способен использовать основные биологические, физико-химические, химические, математические методы для разработки, исследований и экспертизы лекарственных средств, изготовления лекарственных препаратов	ОПК-1.4	Применяет математические методы и осуществляет математическую обработку данных, полученных в ходе разработки лекарственных средств, а также исследований и экспертизы лекарственных средств, лекарственного растительного сырья и биологических объектов	Знать: основные статистические понятия и математические методы, необходимые при решении профессиональных задач
				Уметь: осуществлять обработку данных и применять основные математические методы при решении профессиональных задач
				Владеть навыками: анализа данных, моделирования и прогнозирования при решении профессиональных задач
ОПК-6	Способен применять принципы работы современных информационных технологий и использовать их для решения профессиональных задач	ОПК-6.3	Применяет специализированное программное обеспечение для математической обработки данных наблюдений и экспериментов при решении задач профессиональной деятельности	Уметь: использовать специализированное программное обеспечение для решения профессиональных задач

12. Объем дисциплины в зачетных единицах/час. — 2/72

Форма промежуточной аттестации зачет

13. Трудоемкость по видам учебной работы

Вид учебной работы		Трудоемкость	
		Всего	По семестрам
			2 семестр
Аудиторные занятия		54	54
в том числе:	лекции	18	18
	практические	-	-
	лабораторные	36	36
Самостоятельная работа		18	18
Форма промежуточной аттестации		зачет	
Итого:		72	72

13.1. Содержание дисциплины

п/п	Наименование раздела дисциплины	Содержание раздела дисциплины	Реализация раздела дисциплины с помощью онлайн-курса, ЭУМК
1. Лекции			
1.1	Статистика. Медицинская статистика как наука	Возникновение и становление статистики как науки. Статистическое исследование. Основные понятия, проблемы и показатели медицинской статистики. Значение медицинской статистики в оценке здоровья населения и деятельности органов здравоохранения. Роль статистика в фармации.	ЭУМК «Прикладная биостатистика (33.05.01)»
1.2	Статистические величины и их обработка	Абсолютные и относительные величины. Сводка и группировка статистических величин.	
1.3	Математические методы обработки и анализа данных	Математическая и статистическая вероятность события. Случайные величины и их характеристики. Вариационные и динамические ряды. Статистическая проверка гипотез. Корреляционный анализ данных. Регрессионный анализ данных. Дисперсионный анализ данных.	
1.4	Статистическое исследование в медицине, фармации и здравоохранении	Организация и этапы проведения статистического исследования. Обработка данных статистического исследования. Трактовка полученных результатов, прогнозирование. Особенности клинико-статистических исследований.	
2. Лабораторные занятия			
2.1	Статистика. Медицинская статистика как наука	Возникновение и становление статистики как науки. Статистическое исследование. Основные понятия, проблемы и показатели медицинской статистики. Официальные органы государственной статистики. Законодательное регулирование статистической отчётностью в медицине и фармации. Виды и формы статистических отчётов.	ЭУМК «Прикладная биостатистика (33.05.01)»
1.2	Статистические величины и их обработка	Абсолютные и относительные величины. Сводка и группировка статистических величин.	
1.3	Математические методы обработки и анализа данных	Математическая и статистическая вероятность события. Случайные величины и их характеристики. Вариационные и динамические ряды. Статистическая проверка гипотез. Корреляционный анализ данных. Регрессионный анализ данных. Дисперсионный анализ данных.	
1.4	Статистическое исследование в медицине, фармации и здравоохранении	Организация и этапы проведения статистического исследования. Обработка данных статистического исследования. Трактовка полученных результатов, прогнозирование. Особенности клинико-статистических исследований.	

13.2. Темы (разделы) дисциплины и виды занятий

№ п/п	Наименование темы (раздела) дисциплины	Виды занятий (количество часов)				
		Лекции	Практические	Лабораторные	Самостоятельная работа	Всего
1	Статистика. Медицинская статистика как наука	2	-	6	2	10
2	Статистические величины и их обработка	2	-	4	2	8
3	Математические методы обработки и анализа данных	12	-	24	10	44
4	Статистическое исследование в медицине, фармации и здравоохранении	2		2	4	8
	Итого:	18	-	36	18	72

14. Методические указания для обучающихся по освоению дисциплины

Изучение дисциплины предполагает посещение лекционных и лабораторных занятий, а также самостоятельную работу.

При подготовке к лабораторным занятиям, текущей и промежуточной аттестациям обучающиеся используют конспекты лекций, основную и дополнительную литературу, информационные электронно-образовательные ресурсы.

Самостоятельная работа обучающихся по дисциплине «Прикладная биостатистика» организована с помощью образовательного портала «Электронный университет ВГУ», где размещен электронный курс в соответствии с разделами дисциплины. Каждая тема в соответствующем курсе снабжена материалами к лекции, документами и (или) заданиями для самостоятельного изучения, разделами для размещения результатов выполненных студентами заданий (при наличии заданий) с возможностью их оценивания преподавателем, электронным тренировочным тестом.

Все расчетные задания по дисциплине выполняются обучающимися в электронных таблицах MS Excel или LibreOffice Calc.

По окончании 1-8 лекционных занятий (в назначенное преподавателем время) обучающимся предлагается пройти тестирование по соответствующей теме (9-10 вопросов, продолжительность – 10 минут, оценивается по 100-балльной шкале, вес каждого вопроса – 1).

Критерии оценивания тестовых заданий:

- 1 балл (2 балла в случае задания повышенной сложности (подразумевает длительных вычислительных действий или размышлений и (или) самостоятельного указания ответа) – указан верный ответ;
- 0 баллов – указан неверный ответ, в том числе частично.

По результатам работы обучающегося на лабораторных занятиях преподаватель выставляет оценки по 5(6)-балльной шкале.

Оценка	Критерии оценивания (на лабораторном занятии)
5	Обучающийся активно участвует в освоении материалы на лабораторном занятии: верно выполняет все предлагаемые преподавателем задания, самостоятельно (у доски, с места) выполняет и поясняет решение заданий
4	Обучающийся активно участвует в освоении материалы на лабораторном занятии: выполняет предлагаемые все преподавателем задания (возможен допуск незначительных ошибок, которые самостоятельно исправляет), самостоятельно (у доски, с места) выполняет и поясняет решение заданий (возможен допуск незначительных ошибок, которые самостоятельно исправляет)
3	Обучающийся участвует в освоении материалы на лабораторном занятии: выполняет все предлагаемые преподавателем задания (допускает ошибки, которые исправляет при указании на них и помощи преподавателя), самостоятельно (у доски, с места) выполняет и поясняет решение заданий (допускает ошибки, которые исправляет при указании на них и помощи преподавателя)

2 (переоценивается по результатам выполнения индивидуального задания (4/3/2/1)) (см. описание ниже)	Обучающийся не участвует в освоении материала на лабораторном занятии: не выполняет более 70% предлагаемых преподавателем заданий (решение отсутствует или содержит ошибки)
0	Обучающийся отсутствовал на лабораторном занятии

В случае явки студента на лабораторное занятие и получения за него оценки «2» (неучастие / незначительное участие в работе на занятии) обучающемуся предлагается решить задание по теме занятия (размещается в электронном курсе с возможностью загрузки в течение 3-7 дней (но до следующего лабораторного занятия) решения обучающегося), в этом случае оценка за занятие выставляется по результатам решения данного задания согласно критериям оценивания, приведенным в п. 20.1 (оценка за занятие = оценка за выполнение задания – 1 балл; в случае получения оценки на выполнение задания «2» или непредоставления решения задания оценка за занятие приравнивается к 1 баллу).

15. Перечень основной и дополнительной литературы, ресурсов интернет, необходимых для освоения дисциплины

а) основная литература:

№ п/п	Источник
1	Чупандина Е.Е. Статистика в медицине и фармации (курс лекций): учебное пособие / Е.Е. Чупандина, А.С. Черникова, И.В. Протасова, Л.В. Долматова. – Воронеж: Издательский дом ВГУ, 2022. – 151 с. – <URL: https://lib.vsu.ru/elib/texts/method/vsu/m22-138.pdf?st=CnREZ7nYTdMA3MSD9ZaQ3g&e=1684075017Ю>
2	Чупандина Е.Е. Статистика в медицине и фармации: учебно-методическое е пособие / Е.Е. Чупандина, А.С. Черникова, И.В. Протасова, Л.В. Долматова. – Воронеж: Издательский дом ВГУ, 2022. – 101 с. – <URL: https://lib.vsu.ru/elib/texts/method/vsu/m22-139.pdf?st=Jj_8y7FoPoqV8gkdORaIqQ&e=1684075068>
3	Общественное здоровье и здравоохранение. Национальное руководство / гл. ред. Г.Э. Улумбекова, В.А. Медик. – 2-е изд. – М: ГЭОТАР-Медиа, 2022. – 1144 с. – <URL: https://www.studentlibrary.ru/book/ISBN9785970467237.html>
4	Завьялов, О.Г. Теория вероятностей и математическая статистика с применением Excel и Maxima: учебное пособие / О.Г. Завьялов, Ю.В. Подповетная; Финансовый университет при Правительстве РФ. – Москва: Прометей, 2018. – <URL: https://biblioclub.ru/index.php?page=book&id=494942>

б) дополнительная литература:

№ п/п	Источник
1	Медик В.А. Статистика здоровья населения и здравоохранения / В.А. Медик, М.С. Токмачев. – Москва: Финансы и статистика, 2009. – <URL:http://www.studmedlib.ru/book/ISBN9785279033720.html >
2	Васильева Э.К. Статистика : учебник / Э.К. Васильева, В.С. Лялин. - М: Юнити-Дана, 2015. – 399 с. – <URL: http://biblioclub.ru/index.php?page=book&id=436865>
3	Применение методов статистического анализа для изучения общественного здоровья и здравоохранения: рекомендовано Учебно-методическим объединением по медицинскому и фармацевтическому образованию вузов России в качестве учебника для студентов медицинских вузов. / под ред. В.З. Кучеренко. – Москва: ГЭОТАР-Медиа, 2011. – URL:http://www.studmedlib.ru/book/ISBN9785970419151.html
4	Леонов С.А. Статистические методы анализа в здравоохранении. Краткий курс лекций / С.А. Леонов, Д.Ш. Вайсман, С.В. Моравская. Ю.А. Мирсков/ – М: Менеджер здравоохранения, 2011. – <URL: http://www.studmedlib.ru/ru/book/ISBN9785903834112.html>
5	Шпаков П.С. Математическая обработка результатов измерений: учебное пособие / П.С. Шпаков, Ю.Л. Юнаков. – Красноярск: Сибирский федеральный университет (СФУ), 2014. – <URL:https://biblioclub.ru/index.php?page=book&id=435837>
6	Основы высшей математики и математической статистики / Павлушков И.В. [и др.] — М: ГЭОТАР-Медиа, 2012. – <URL:http://www.studmedlib.ru/book/ISBN9785970415771.html >
7	Наглядная статистика. Используем R!. [Электронный ресурс]: учеб. пособие / А.Б. Шипунов [и др.]. –

	Электрон. дан. – М: ДМК Пресс, 2014. – 298 с. – <URL: http://e.lanbook.com/book/50572>
8	Протасова И.В. Медицинская статистика в фармации [Электронный ресурс] : практикум : [для студ. 3-го курса очной формы обучения фармацевт. фак. специальности 33.05.01 - Фармация] / Воронеж. гос. ун-т ; сост/ И.В. Протасова, М.С. Куролап. — Электрон. текстовые дан. — Воронеж : Издательский дом ВГУ, 2018 .— 79 с. – <URL:http://www.lib.vsu.ru/elib/texts/method/vsu/m18-238.pdf>.

в) информационные электронно-образовательные ресурсы (официальные ресурсы интернет)**:**

№ п/п	Ресурс
1	ЭБС «Электронная библиотека технического ВУЗа» (ЭБС «Консультант студента») (http://www.studentlibrary.ru/)
2	ЭБС «Университетская библиотека онлайн» (http://biblioclub.ru/)
3	ЭБС «Лань» (http://www.e.lanbook.com/)
4	ЗНБ ВГУ (https://lib.vsu.ru/)
5	Федеральная служба государственной статистики (http://www.gks.ru/)
6	ФГБУ «ЦНИИОИЗ» Минздрава России (http://mednet.ru/)
7	«Консультант плюс» (http://www.consultant.ru/)
8	«Гарант» (http://www.garant.ru/)

16. Перечень учебно-методического обеспечения для самостоятельной работы

№ п/п	Источник
1	ЭУМК «Прикладная биостатистика»
	Чупандина Е.Е. Статистика в медицине и фармации (курс лекций): учебное пособие / Е.Е. Чупандина, А.С. Черникова, И.В. Протасова, Л.В. Долматова. – Воронеж: Издательский дом ВГУ, 2022. – 151 с. – <URL: https://lib.vsu.ru/elib/texts/method/vsu/m22-138.pdf?st=CnREZ7nYTdMA3MSD9ZaQ3g&e=1684075017Ю>
2	Чупандина Е.Е. Статистика в медицине и фармации: учебно-методическое е пособие / Е.Е. Чупандина, А.С. Черникова, И.В. Протасова, Л.В. Долматова. – Воронеж: Издательский дом ВГУ, 2022. – 101 с. – <URL: https://lib.vsu.ru/elib/texts/method/vsu/m22-139.pdf?st=Jj_8y7FoPoqV8gkdORalqQ&e=1684075068>
2	Положение об организации самостоятельной работы обучающихся в Воронежском государственном университете

17. Образовательные технологии, используемые при реализации учебной дисциплины, включая дистанционные образовательные технологии (ДОТ), электронное обучение (ЭО), смешанное обучение):

Дисциплина может быть реализована с применением дистанционных образовательных технологий на Образовательном портале «Электронный университет ВГУ» (https://edu.vsu.ru/) на базе соответствующих ЭУМК. Дисциплина осваивается обучающимися в соответствии с расписанием учебных занятий и расписанием промежуточных аттестаций по решению кафедры управления и экономики фармации / фармацевтического факультета / университета.

Чтение лекций осуществляется с использованием слайд-презентаций и соответствующего программного обеспечения.

Выполнение лекционных тестов, текущая и промежуточная аттестации, а также выполнение обучающимся задания, в случае его явки на лабораторное занятие и получения за него оценки «2», могут быть проведены с применением дистанционных образовательных технологий на Образовательном портале «Электронный университет ВГУ» на базе соответствующих ЭУМК.

18. Материально-техническое обеспечение дисциплины:

Учебная аудитория	Мультимедиа-проектор, экран для проектора, ПК, специализированная мебель (столы ученические, стулья, доска)
Учебная аудитория – компьютерный класс	Компьютеры с выходом в сеть Интернет, мультимедиа-проектор, экран для проектора, специализированная мебель (столы ученические, стулья, доска)
Учебная аудитория – аудитория	Компьютеры с выходом в сеть Интернет, Мультимедиа-проектор, экран

для самостоятельной работы	на штативе, МФУ, специализированная мебель (столы ученические, стулья, доска)

19. Оценочные средства для проведения текущего контроля успеваемости и промежуточной аттестаций

Порядок оценки освоения обучающимися учебного материала определяется содержанием следующих разделов дисциплины:

№ п/п	Наименование раздела дисциплины (модуля)	Компетенции	Индикаторы достижения компетенции	Оценочные средства
1	Статистика. Медицинская статистика как наука	ОПК-1 ОПК-6	ОПК-1.4 ОПК-6.3	Домашние (самостоятельные) задания для контроля освоения дисциплины
2	Статистические величины и их обработка			Домашние (самостоятельные) задания для контроля освоения дисциплины Контрольная работа (практические задания)
3	Математические методы обработки и анализа данных			
4	Статистическое исследование в медицине, фармации и здравоохранении			Домашние (самостоятельные) задания для контроля освоения дисциплины
Промежуточная аттестация форма контроля - зачет				КИМ (Тест + практические задания + практическая задача)

20. Типовые оценочные средства и методические материалы, определяющие процедуры оценивания

20.1. Текущий контроль успеваемости

Контроль успеваемости по дисциплине осуществляется с помощью следующих оценочных средств: контрольная работа (практические задания), а также домашние (самостоятельные) задания для контроля освоения дисциплины.

Домашние (самостоятельные) задания формулируются преподавателем по окончании занятия для закрепления обучающимся пройденного материала (содержит перечень задач для выполнения / вопросов) или подготовке к последующим занятиям. На дальнейшем соответствующем занятии преподаватель осуществляет полную/выборочную проверка выполнения обучающимися домашних (самостоятельных) заданий. В случае невыполнения обучающимся домашнего (самостоятельного) задания (по лабораторному занятию) преподаватель не оценивает работу обучающего на текущем лабораторном занятии выше 2 баллов (положительная оценка (3/4/5) может быть выставлена по результатам выполнения индивидуального задания).

КИМ для текущей аттестации содержит задания по следующим темам:

1) Относительные статистические величины.

2) Математическая вероятность события

3) Случайные величины и их характеристики.

Фонд практических заданий находятся в банке вопросов ЭУМК, типовые задания приведены в Приложении 2 к рабочей программе дисциплине.

<u>Пример КИМ для текущей аттестации:</u>

1) В исследуемом районе М. проживает 23 500 населения, из них 10 000 мужчин, число детей в возрастной группе от 0 до 14 лет составляет 6000, лиц в возрастной группе от 15 до 29 лет – 5000, 30-49 лет – 7000 и старше 50 лет – 5500 человек. В данном районе преобладают болезни органов дыхания, в 2008 г. было зарегистрировано 756 случаев, из них бронхиальной астмой – 120 случаев, ХОБЛ – 230, пневмонией – 80, ОРВИ – 310. Число терапевтических коек в стационаре составило 50, инфекционных – 20, хирургических – 45. Произвести расчет экстенсивных коэффициентов и показателей соотношения.

2) Бросают одновременно две игральные кости. Найти вероятность того, что:

а) произведение выпавших очков четно;
б) сумма выпавших очков равна 15;
в) произведение выпавших очков равно 15.

3) В коробке находятся 50 лотерейных билетов, среди которых 12 выигрышных, причём 2 из них выигрывают по 1000 рублей, а остальные – по 100 рублей. Составить закон распределения случайной величины X – размера выигрыша, если из коробки наугад извлекается один билет. Вычислить математическое ожидание, среднее квадратическое отклонение случайное величины X. Составить функцию распределения случайной величины X. Нарисовать графики полигона распределения вероятностей и функции распределения случайной величины X.

Описание технологии проведения:

Текущая аттестация проходит в форме контрольной работы (выполнение практических заданий). Результаты выполнения контрольной работы оценивается по 5-балльной шкале, причем задания 1, 2, 3 имеют веса 2, 3, 5 соответственно (максимальные баллы за выполнение 1, 2, 3 задания равны 1, 1,5, 2,5 соответственно).

Критерия оценивания выполнения задания:

- 100% от максимального балла за задание – задача решена верно (получен правильный ответ, приведен правильный ход решения);
- 50% от максимального балла за задание – решение задачи содержит незначительные ошибки, но приведен правильный ход рассуждений, или получен верный ответ, но отсутствует обоснование хода ее решения, или задача решена не полностью, но получены промежуточные результаты, отражающие правильность хода решения задачи;
- 0 баллов – задача не решена или решение неверно (ход решения ошибочен или содержи грубые ошибки, значительно влияющие на дальнейшее изучение задачи).

В случае составления задания из нескольких частей (подзадач), каждый из них оценивается в соответствии с вышеуказанными критериями и имеет равный вклад в итоговую оценку за задание (например, задание 2 (максимальный балл 1,5 состоит из двух частей а) и б) (каждая из них может быть оценена максимальным баллом $\frac{1,5}{2} = 0,75$), обучающийся верно решил подзадачу а) (100% от максимального балла за подзадачу, то есть 0,75 балла), а решение подзадачи б) содержит незначительные ошибки, но приведен правильный ход рассуждений (50% от максимального балла за подзадачу, то есть $\frac{0,75}{2} = 0,375$ балла), следовательно, оценка за выполнение задания 2 $=0,75 + 0,375 = 1,125$ балла).

Текущая аттестация считается пройденной, если контрольная работа оценена не менее, чем на 2,5 балла, и не пройденной – в противном случае.

20.2. Промежуточная аттестация

Оценка на зачете (зачтено) может быть выставлена по результатам текущего контроля успеваемости при выполнении всех следующих условий обучающимся:

- посещение 80% и более лекционных занятий;
- пропуск не более 1 лабораторного/практического занятия (без уважительной причины) с последующей отработкой;
- результаты выполнения контрольная работы на текущей аттестации от 2,5 баллов и более (текущая аттестация пройдена успешно);
- текущая успеваемость (согласно Положению о промежуточной аттестации обучающихся фармацевтического факультета с учетом результатов текущего контроля успеваемости, представленного на сайте фармацевтического факультета ВГУ http://www.pharm.vsu.ru/nms.html) обучающегося более 3,0.

При «текущей успеваемости» ниже 3,0 студент вправе сдавать зачет на общих основаниях, приведенных ниже:

Промежуточная аттестация по дисциплине проходит в 3 последовательных этапа:

1) тест *(ОПК-1.4 (знать …))*;

2) практические задания *(ОПК-1.4 (уметь …), ОПК-6.3 (уметь …))*;

3) практическая задача (применение корреляционного, регрессионного, дисперсионного анализа для решения практической (профессиональной) задачи *(ОПК-1.4 (уметь …, владеть …), ОПК-6.3 (уметь …))*).

1) Тест содержит 25 вопросов и позволяет освоение обучающимися материала лекционных занятий. Фонд тестовых заданий представлен в банке заданий ЭУМК, типовые задания приведены в Приложении 1 к рабочей программе дисциплине.

Пример теста:

1) Под статистической методологией понимают ...

а) концепцию статистического исследования

б) систему статистических показателей

в) совокупность методов, способов, правил исследования социально-экономических процессов

2) В чем заключается основная проблема медицинской статистики?

а) объективная оценка деятельности системы здравоохранения и общественного здоровья

б) сбор медицинской информации

в) создание банка форм статистической отчетности

3) Первая всероссийская перепись населения была проведена в:

а) 1897 г.

б) 1920 г.

в) 2002 г.

4) Статистическая совокупность - это ...

а) комплекс признаков, характеризующих единицу совокупности

б) множество качественно однородных варьирующих единиц, в которых проявляется изучаемая закономерность

в) система статистических показателей

5) Как называют равновозможные исходы некоторого испытания, образующие полную группу событий?

а) достоверными

б) элементарными

в) вероятными

г) равномощными

6) Событие В называется ... от события А, если его вероятность не меняется от того, произошло событие А или нет. Укажите пропущенный термин в соответствующем падеже

7) Как называют равновозможные исходы некоторого испытания, образующие полную группу событий?

- достоверными
- элементарными
- равномощными
- вероятными

8) Событие В называется ... от события А, если его вероятность не меняется от того, произошло событие А или нет. Укажите пропущенный термин в соответствующем падеже.

9) Как называется событие, если в результате испытания оно обязательно должно произойти?

- противоположным

– достоверным
– невозможным
– случайным

10) X - дискретная случайная величина. Величина $M(X-M(x))^2$ называется ... случайной величины

а) вероятностью
б) дисперсией
в) математическим ожиданием
г) стандартным отклонением
д) плотностью вероятности

11) Всякое соотношение, устанавливающее связь между возможными случайными величинами и соответствующими им вероятностями - это ...

а) дисперсия случайной величины
б) математическое ожидание случайной величины
в) закон распределения случайной величины
г) непрерывная случайная величина
д) плотность распределения

12) Вычислите математическое ожидание дискретной случайной величины X, принимающей значения -1; 0; 1; 2 с вероятностями 0,1; 0,3; 0,2; 0,4 соответственно. Ответ укажите в виде десятичной дроби (используйте запятую).

13) Дискретная случайная величина X принимает значения -1; 0; 1; 2 с вероятностями 0,1; 0,3; 0,2; 0,4 соответственно. С какой вероятностью случайная величина 2X примет значение 2? Ответ укажите в виде десятичной дроби (используйте запятую).

14) Динамический ряд x_t (t=1;2;...;n) называется ..., если совместное распределение вероятностей n наблюдений x_1, x_2, ..., x_n такое же, как и $x_{1+\tau}$, $x_{2+\tau}$, ..., $x_{n+\tau}$ наблюдений при любых n, t и τ.

а) корреляционным
б) временным
в) случайным
г) строго стационарным

15) Отдельные элементы динамического ряда называются его ...

а) средним
б) сглаживанием
в) уровнями
г) полигоном

16) График выборочной автокорреляционной функции называется ...

а) автокорреляцией возмущения
б) коррелограммой
в) законом распределения вероятностей
г) полигоном

17) Вычислите коэффициент корреляции r_τ динамического ряда (с лагом τ=1):

t	1	2	3	4	5
x_t	3	13	12	5	7

Ответ округлите до целых и укажите цифрами.

18) Кривая накопленных частот (частостей) вариационного ряда называется ...

а) среднее выборочное
б) кумулята
в) полигон
г) гистограмма
д) коэффициент симметрии

19) Любое предположение о виде или параметрах неизвестного закона распределения называется …

а) случайной величиной
б) статистической гипотезой
в) функцией распределения
г) статистическим исследованием

20) Проверяемую статистическую гипотезу называют …
а) конкурирующей
б) случайной
в) дискретной
г) нулевой
д) медицинской

21) Вероятность допустить ошибку 1-го рода, т.е. отвергнуть нулевую (основную) гипотезу, когда она верна, называется …
а) мощностью критерия
б) уровнем значимости критерия
в) вероятностью исследования
г) размахом гипотезы

22) Связь между двумя переменными – это …
а) корреляция
б) дисперсия
в) среднее отклонение
г) среднее арифметическое
д) мощность

23) Статистическая зависимость среднего значения случайной величины от значений другой случайной величины или нескольких случайных величин называется …
а) корреляцией
б) дисперсией
в) средним отклонением
г) регрессией
д) мощностью

24) Обобщающий показатель, который дает числовую меру соотношения двух сопоставляемых абсолютных величин называется:
а) характеристикой
б) размахом
в) относительной величиной
г) средней арифметической
д) сдвигом

25) Научная деятельность, направленная на выявление и изучение возможных альтернатив будущего развития и структуры его вероятных траекторий называется …
а) прогнозированием
б) наблюдением
в) экспериментом
г) сбором данных

На выполнение тестового задания обучающемуся дается 25 минут. Тест оценивается по 100-балльной шкале (4 балла за каждое верно выполненное задание). Тест (этап) считается пройденным при получении 70 баллов и выше, в противном случае тест (и промежуточная аттестация) считается не пройденной, что соответствует результату «не зачтено»).

2) Если обучающийся прошел тест (его результат не менее 70 баллов), то он может приступить к выполнению практических заданий (аналог текущей аттестации), которые включает 4 задачи по следующим темам:

1) Относительные статистические величины.
2) Математическая вероятность события

3) Случайные величины и их характеристики.

4) Вариационный ряд и его характеристики / Динамический ряд, его сглаживание и проверка стационарности.

Фонд практических заданий находятся в банке вопросов ЭУМК, типовые задания приведены в Приложении 2 к рабочей программе дисциплине.

Пример КИМ с практическим заданиями для промежуточной аттестации:

1) В исследуемом районе М. проживает 23 500 населения, из них 10 000 мужчин, число детей в возрастной группе от 0 до 14 лет составляет 6000, лиц в возрастной группе от 15 до 29 лет – 5000, 30-49 лет – 7000 и старше 50 лет – 5500 человек. В данном районе преобладают болезни органов дыхания, в 2008 г. было зарегистрировано 756 случаев, из них бронхиальной астмой – 120 случаев, ХОБЛ – 230, пневмонией – 80, ОРВИ – 310. Число терапевтических коек в стационаре составило 50, инфекционных – 20, хирургических – 45. Произвести расчет экстенсивных коэффициентов и показателей соотношения.

2) Бросают одновременно две игральные кости. Найти вероятность того, что:

а) произведение выпавших очков четно;

б) сумма выпавших очков равна 15;

в) произведение выпавших очков равно 15.

3) В коробке находятся 50 лотерейных билетов, среди которых 12 выигрышных, причём 2 из них выигрывают по 1000 рублей, а остальные – по 100 рублей. Составить закон распределения случайной величины X – размера выигрыша, если из коробки наугад извлекается один билет. Вычислить математическое ожидание, среднее квадратическое отклонение случайное величины X. Составить функцию распределения случайной величины X. Нарисовать графики полигона распределения вероятностей и функции распределения случайной величины X.

4[1]) Проводились наблюдения над числом X оценок полученных на экзамене по математике в течение часа. Получены следующие результаты:

3; 4; 3; 5; 4; 2; 2; 4; 4; 3;
5; 2; 4; 5; 4; 3; 4; 3; 3; 4;
4; 2; 2; 5; 5; 4; 5; 2; 3; 4;
4; 3; 4; 5; 2; 5; 2; 4; 3; 3;
4; 2; 4; 4; 5; 4; 3; 5; 3; 5;
4; 4; 5; 4; 4; 5; 4; 5; 4; 5.

а) построить полигон (гистограмму), кумуляту и эмпирическую функцию распределения X;

б) найти среднюю арифметическую $\overline{x}$;

в) найти медиану Me и моду Mo;

г) найти дисперсию s^2, среднее квадратическое отклонение s и коэффициент вариации $\tilde{v}$;

д) найти начальные $\tilde{v}_k$ и центральные $\tilde{\mu}_k$ моменты ($k = 1; 2$).

4[2]) Данные, отражающие спрос на некоторый товар за восьмилетний период (усл. ед.):

Год, t	1	2	3	4	5	6	7	8
Спрос, y_t	213	171	291	309	317	362	351	361

Найти среднее значение, среднее квадратическое отклонение и коэффициенты автокорреляции (для лагов $\tau = 1$ и $\tau = 2$, сделать вывод о возможности и периоде прогнозирования спроса). Провести сглаживание временного ряда y_t методом скользящих средних, используя простую среднюю арифметическую с интервалом сглаживания 3 года.

* В КИМ будет приведена одна задача 4.

Результаты выполнения контрольной работы оценивается по 5-балльной шкале, причем задания 1, 2, 3, 4 имеют веса 2, 3, 5, 10 соответственно (максимальные баллы за выполнение 1, 2, 3 задания равны 0,5; 0,75; 1,25; 2,5 соответственно).

Критерия оценивания выполнения заданий приведены в п. 20.1.

Практические задания считаются выполненными (этап – пройденным), если полученный за них балл составляет не менее 2,5, в том числе не менее 0,5 за задание 4; в противном случае практические задания считаются не выполненными, а промежуточная аттестация – не пройденной (что соответствует результату «не зачтено»).

3) Если обучающийся прошел тест (его результат не менее 70 баллов) и выполнил практические задания (соответствующий результат не менее 2,5 баллов, из которых не менее 0,5 балла за задание 4), то он может приступить к выполнению корреляционного, регрессионного, дисперсионного анализа для решения практической (профессиональной) задачи.

Описание выполнения практической задачи (третьего этапа промежуточной аттестации)

Каждый обучающийся выбирает практическую (профессиональную) задачу в области медицины, фармации и здравоохранения, согласует ее с преподавателем (поясняет ее актуальность). Если подобная задача уже выбрана некоторым обучающимся академической группы (подтверждено преподавателем), остальные обучающиеся не могут ее изучать в ходе выполнения этапа аттестации.

Если для получения первичных данных обучающийся анализирует научные публикации (за последние 3-5 лет) (статья должна быть представлена в полнотекстовом варианте и структурирована в соответствии со стандартными требованиями с выделением разделов, (например, «Аннотация», «Введение», «Методика исследования», «Выводы»)[*]. Если для получения первичных данных проводится самостоятельное статистическое наблюдение, то необходимо соблюсти репрезентативность выборки.

Итогом выполнения работы является отчет-презентация обучающегося, отражающий следующую информацию:

При проведении обобщения собранных данных необходимо использовать различные способы обработки статистических данных (обработка вариационных, динамических рядов методом изучения их характеристик), наглядно (в виде диаграмм, графиков и т.д.) демонстрировать полученные результаты. Следует попытаться выявиться связь различных показателей исследуемого процесса, динамику его развития.

Полученные результаты следует представить в виде презентации, отражающей следующую информацию:

– ФИО обучающегося, выполнявшего задание, номер соответствующей академической группы.

– Формулировка задачи.

– Краткое подтверждение актуальности решения задачи.

– Источники первичных данных (с приложением к отчету соответствующих документов (в виде отдельного файла))[†].

– Проведение корреляционного, регрессионного, дисперсионного анализа данных для решения поставленной задачи.

---

[*] Статьи необходимо сохранить в электронном виде (отсканировать или скачать). При работе с официальными сайтами, содержащими статистические данные, соответствующие используемые данные следует скопировать в отдельный документ (скачать), вначале которого указываются выходные данные сайта. Собранные исходные данные и в дальнейшем предоставить преподавателю вместе с выполненным решением задачи.

[†] Если обучающийся собирал исходные данные самостоятельно, то в работе необходимо привести описание соответствующего этапа.

– Трактовка полученных результатов в аспекте поставленной задачи, прогнозирование процесса.

Отчет о выполнении задания обучающийся размещает в ЭУМК в установленный срок.

Третий этап промежуточной аттестации считается пройденным обучающимся в случае предоставления им отчета (сформированного в соответствии с вышеуказанными требованиями), содержащим верное решение поставленной задачи. В противном случае этап и промежуточная аттестация считаются не пройденными (что соответствует результату «не зачтено»).

Результаты обучающегося по текущей аттестации по дисциплине по решению кафедры могут учитываться при проведении промежуточной аттестации:

– если в ходе обучения обучающийся успешно проходил электронные тренировочные тесты по лекционным материалам (см. п. 14) (все (возможно, за исключением одного теста) оценены не менее, чем на 70 баллов), то первый этап промежуточной аттестации (тест) для него считается пройденным, и обучающийся сразу переходит к этапу выполнения практических заданий;

– если обучающимся пройдена текущая аттестация, то в ходе второго этапа промежуточной аттестации (практические задания) ему разрешается не выполнять 1-3 практические задачи; результат выполнения практических заданий в этом случае вычисляется следующим образом:

$\frac{1}{2}$ оценки обучающегося по текущей аттестации +

+ результат выполнения 4 задания (максимально 2,5 балла).

С целью повышения рейтинга на последней отработке у преподавателя, проводящего лабораторные занятия у соответствующей группы, обучающемуся предоставляется возможность еще раз пройти текущую аттестацию (в этом случае наибольшая из полученных оценок (в основной этап ТА / 1-3 задания на втором этапе ПА / ТА на отработке) будет использована при расчете рейтинга студента).

Сопоставление шкалы оценок за промежуточную аттестацию и результатов освоения дисциплины.

Шкала оценивания	Оценка за промежуточную аттестацию	Результат освоения дисциплины
зачтено	оценка «зачтено» выставлена по результатам текущей успеваемости ИЛИ в ходе промежуточной аттестации на общих основаниях (при «текущей успеваемости» ниже 3,0) успешно пройдены все три этапа	Обучающийся: знает: – основные статистические понятия и математические методы, необходимые при решении профессиональных задач; умеет: – осуществлять обработку данных и применять основные математические методы при решении профессиональных задач; – использовать специализированное программное обеспечение для решения профессиональных задач; владеет навыками: – анализа данных, моделирования и прогнозирования при решении профессиональных задач.
не зачтено	в противном случае	Не достигнуты указанные выше результаты.

Задания Приложений 1 и 2 рекомендуются к использованию при проведении диагностических работ с целью оценки остаточных знаний по результатам освоения данной дисциплины

Приложение 1

Типовые тестовые задания
(ОПК-1.4 (знать …))

ВОПРОС 1. Статистика - это ...

– **наука, изучающая количественную сторону общественных явлений или процессов в непрерывной связи с их качественной стороной, в конкретных условиях места и времени**

– сбор необходимых данных, отражающих состояние общественных явлений или процессов в конкретных условиях места и времени

– совокупность чисел, отражающих состояние общественных явлений или процессов в конкретных условиях места и времени.

ВОПРОС 2. Предмет статистики - это

– количественная характеристика массовых явлений или процессов
– **закономерности общественной жизни**
– инструменты статистического анализа

ВОПРОС 3. Кто впервые ввел термин "статистика"?

– В. Петти
– М.В. Ломоносов
– Л. Кетле
– **Г. Ахенваль**

ВОПРОС 4. Первая всероссийская перепись населения была проведена в

– 1920 г.
– 2002 г.
– **1897 г.**

ВОПРОС 5. Статистическое наблюдение - это ...

– регистрация статистических данных на основе осмотра наблюдаемых объектов
– проверка правильности выполнения статистических расчетов
– **научно организованный сбор первичной информации о единицах исследуемой совокупности**

ВОПРОС 6. Целью статистического наблюдения является ...

– **получение первичной информации, необходимой для расчета обобщающих показателей и формирования выводов о закономерностях состояния и развития исследуемых явлений и процессов**

– оценка правильности выполнения учетных статистических операций на предприятиях
– получение данных о соблюдении гражданами паспортного режима

ВОПРОС 7. Объект статистического изучения - это ...

– **статистическая совокупность**
– совокупность признаков
– совокупность статистических показателей

ВОПРОС 8. Под статистической методологией понимают ...

– систему статистических показателей

– **совокупность методов, способов, правил исследования социально-экономических процессов**
– концепцию статистического исследования

ВОПРОС 9. Статистическая совокупность - это ...
– комплекс признаков, характеризующих единицу совокупности
– **множество качественно однородных варьирующих единиц, в которых проявляется изучаемая закономерность**
– система статистических показателей

ВОПРОС 10. В чем заключается основная проблема медицинской статистики?
– создание банка форм статистической отчетности
– **объективная оценка деятельности системы здравоохранения и общественного здоровья**
– сбор медицинской информации

ВОПРОС 11. Назовите компоненты формулы $P(A) = \frac{m}{n}$
– $P(A)$
– m
– n
Варианты для выбора:
– вероятность события A
– число случаев, благоприятствующих событию A
– общее число случаев

* варианты для выбора приведены в порядке вышеуказанных компонент.

ВОПРОС 12. Назовите компоненты формулы $\omega(A) = \frac{m}{n}$
– $\omega(A)$
– m
– n
Варианты для выбора:
– относительная частота появления события A
– число испытаний, в которых появилось событие A
– общее число испытаний

* варианты для выбора приведены в порядке вышеуказанных компонент.

ВОПРОС 13. Как называется событие, если в результате испытания оно обязательно должно произойти?
– противоположным
– **достоверным**
– невозможным
– случайным

ВОПРОС 14. Как называется событие, если в результате испытания оно вообще не может произойти?
– противоположным
– **невозможным**
– случайным
– достоверным

ВОПРОС 15. Как называют события, если наступление одного из них исключает наступление любого другого?

- достоверным
- **несовместные**
- невозможным
- случайным

ВОПРОС 16. Как называют равновозможные исходы некоторого испытания, образующие полную группу событий?

- достоверными
- **элементарными**
- равномощными
- вероятными

ВОПРОС 17. Событие В называется ... от события А, если его вероятность не меняется от того, произошло событие А или нет.
Укажите пропущенный термин в соответствующем падеже
Ответ: независимым

ВОПРОС 18. Чему равна вероятность достоверного события (с помощью цифр укажите число)?
Ответ: 1

ВОПРОС 19. Чему равна вероятность невозможного события (с помощью цифр укажите число)?
Ответ: 0

ВОПРОС 20. Две случайные величины называются ..., если закон распределения одной из них меняется от того, какие возможные значения приняла другая величина

- непрерывными
- независимыми
- дискретными
- случайными
- **зависимыми**

ВОПРОС 21. Укажите вид случайной величины

- рост человека
- число проданных в аптеке упаковок Аспирина в течение месяца
- число покупателей лекарственных средств в аптеке в течение суток
- доход аптечной организации за неделю

Варианты для выбора:

- дискретная
- непрерывная

Ответ (варианты для выбора приведены в порядке вышеуказанных величин);

- **непрерывная**
- **дискретная**
- **дискретная**
- **непрерывная**

ВОПРОС 22. Укажите вид случайной величины

- дальность полета артиллерийского снаряда
- число произведенных выстрелов по мишени до первого попадания
- доход аптечной организации за месяц
- число родившихся детей в течение суток в г. Воронеже

Варианты для выбора:

- дискретная
- непрерывная

Ответ (варианты для выбора приведены в порядке вышеуказанных величин);

- **непрерывная**
- **дискретная**
- **непрерывная**
- **дискретная**

ВОПРОС 23. $X = 1 = const$, $M(X) = \ldots$

- 0
- 100
- 0,5
- **1**

ВОПРОС 24. X - дискретная случайная величина. Величина $M\left(X - M(X)\right)^2$ называется ... случайной величины

- математическим ожиданием
- стандартным отклонением
- плотностью вероятности
- вероятностью
- **дисперсией**

ВОПРОС 25. $C = const$, $D(C) = \ldots$

- X
- **0**
- C
- 1

ВОПРОС 26. X - дискретная случайная величина. Величина $\sqrt{M\left(X - M(X)\right)^2}$ называется ... случайной величины

- математическим ожиданием
- **стандартным отклонением**
- плотностью вероятности
- вероятностью
- дисперсией

ВОПРОС 27. Вычислите математическое ожидание дискретной случайной величины X, принимающей значения 1; 2; 3; 4 с вероятностями 0,2; 0,1; 0,4; 0,3 соответственно. Ответ укажите в виде десятичной дроби (используйте запятую)

Ответ: 2,8

ВОПРОС 28. Вычислите математическое ожидание дискретной случайной величины X, принимающей значения -1; 0; 1; 2 с вероятностями 0,1; 0,3; 0,2; 0,4 соответственно. Ответ укажите в виде десятичной дроби (используйте запятую)

Ответ: 0,9

ВОПРОС 29. Вычислите дисперсию дискретной случайной величины X, принимающей значения 1; 2; 3; 4 с вероятностями 0,2; 0,1; 0,4; 0,3 соответственно. Ответ укажите в виде десятичной дроби (используйте запятую)
Ответ: 1,16

ВОПРОС 30. X, Y - независимые случайные величины. $D(X) = 3$, $D(Y) = 2$. $D(2X - 3Y + 7) = \ldots$ (в ответе цифрами укажите число)
Ответ: 30

ВОПРОС 31. Всякое соотношение, устанавливающее связь между возможными случайными величинами и соответствующими им вероятностями - это ...

- непрерывная случайная величина
- **закон распределения случайной величины**
- математическое ожидание случайной величины
- плотность распределения
- дисперсия случайной величины

ВОПРОС 32. Дискретная случайная величина X принимает значения 1; 2; 3; 4 с вероятностями 0,2; 0,1; 0,4; 0,3 соответственно. С какой вероятностью случайная величина $2X$ примет значение 4? Ответ укажите в виде десятичной дроби (используйте запятую)
Ответ: 0,1

ВОПРОС 33. Дискретная случайная величина X принимает значения 1; 2; 3; 4 с вероятностями 0.2; 0,1; 0,4; 0,3 соответственно. С какой вероятностью случайная величина X^2 примет значение 4? Ответ укажите в виде десятичной дроби (используйте запятую)
Ответ: 0,1

ВОПРОС 34. Дискретная случайная величина X принимает значения 1; 2; 3; 4 с вероятностями 0,2; 0,1; 0,4; 0,3 соответственно. Чему равно значение функции распределения $F(X)$ этой случайной величины в $x = 1{,}5$?

- 1
- 0,7
- 0,3
- **0,2**

ВОПРОС 35. Различные значений признака (случайной величины X) называются ...

- выборками
- функциями
- свойствами
- случайными
- **вариантами**

ВОПРОС 36. Разбиение вариантов на отдельные интервалы называется ...

- упорядочиванием
- выборкой
- **группировкой**
- ранжированием
- градуированием

ВОПРОС 37. Числа, показывающие сколько раз встречаются варианты из данного интервала, называются ...

- интервальными
- накопленными частостями
- накопленными частотами
- **частотами**
- частостями

ВОПРОС 38. Частоты и частости вариационного ряда называются ...

- выборками
- **весами**
- моментами
- показателями

ВОПРОС 39. Кривая накопленных частот (частостей) вариационного ряда называется ...

- коэффициент симметрии
- среднее выборочное
- **кумулята**
- полигон
- гистограмма

ВОПРОС 40. Разность между набольшим и наименьшим вариантами ряда называется ...

- эксцессом
- коэффициентом симметрии
- средним отклонением
- центральным моментом
- **вариационным размахом**

ВОПРОС 41. Вариант, которому соответствует наибольшая частота, называется ... вариационного ряда

- **модой**
- дисперсией
- медианой
- коэффициентом симметрии
- эксцессом

ВОПРОС 42. Медиана и мода вариационного ряда называются ...

- геометрическим средними
- статистическими средними
- **структурными средними**
- аналитическим средними

ВОПРОС 43. Сумма произведений всех вариантов на соответствующие частоты, деленная на сумму частот называется ... вариационного ряда

- **средней арифметической**
- средней квадратической
- средней полиномиальной
- средней гармонической
- средней геометрической

ВОПРОС 44. Средняя арифметическая абсолютных величин отклонений вариантов от их средней арифметической называется ... вариационного ряда

- начальным моментом
- модой
- медианой
- дисперсией
- **средним линейным отклонением**

ВОПРОС 45. Процентное отношению среднего квадратического отклонения к средней арифметической называется ...

- **коэффициентом вариации**
- начальным моментом
- средним квадратическим отклонением
- центральным моментом
- дисперсией

ВОПРОС 46. Дискретный ряд:
Номер аптеки: 1; 2; 3; 4; 5; 6; 7; 8
Частота (покупка аспирина в течение марта 2021 года, количество упаковок): 25; 87; 10; 8; 14; 7; 12; 45.
Вычислите вариационный размах количества проданных упаковок аспирина в марте 2021 года (ответ округлите до целого и укажите цифрами)
Ответ: 80

ВОПРОС 47. Дискретный ряд:
Номер аптеки: 1; 2; 3; 4; 5; 6; 7; 8
Частота (покупка аспирина в течение марта 2021 года, количество упаковок): 25; 87; 10; 8; 14; 7; 12; 45.
Вычислите среднее арифметическое количества проданных упаковок аспирина в марте 2021 года (ответ округлите до целого и укажите цифрами)
Ответ: 26

ВОПРОС 48. Динамический ряд x_t $(t = 1; 2; \dots; n)$ называется ..., если совместное распределение вероятностей n наблюдений $x_1, x_2, \dots, x_n$ такое же, как и $x_{1+\tau}, x_{2+\tau}, \dots, x_{n+\tau}$ наблюдений при любых n, t и τ.

- случайным
- **строго стационарным**
- корреляционным
- временным

ВОПРОС 49. Отдельные элементы динамического ряда называются его ...

- средним
- **уровнями**
- сглаживанием
- полигоном

ВОПРОС 50. упорядочите этапы анализа динамического ряда по порядку из выполнения

- прогнозирование развития изучаемого процесса на основе имеющегося временного ряда
- сглаживание и фильтрация
- выявление и удаление закономерных (неслучайных) составляющих временного ряда (тренда, сезонных и циклических составляющих)

– исследование случайной составляющей временного ряда, построение и проверка адекватности математической модели для ее описания
– графическое представление и описание поведения динамического ряда
– исследование взаимосвязи между различными временными рядами

Варианты для выбора:
– 5
– 3
– 2
– 4
– 1
– 6

* варианты для выбора приведены в порядке выполнения этапов анализа динамического ряда.

ВОПРОС 51. Степень тесноты между последовательностями $x_1, x_2, \dots, x_n$ и $x_{1+\tau}, x_{2+\tau}, \dots, x_{n+\tau}$ определяется с помощью ....
– выборочной автокорреляционной функции
– полигона
– **коэффициента корреляции**
– дисперсии

ВОПРОС 52. Сопоставьте компоненты динамического ряда
– компонента, отражающая влияние не поддающихся учету и регистрации случайных факторов
– компонента, отражающая повторяемость процессов в течение не очень длительного периода
– компонента, отражающая повторяемость процессов в течение длительных периодов
– плавно меняющаяся компонента, описывающая чистое влияние долговременных факторов

Варианты для выбора:
– случайная
– сезонная
– циклическая
– тренд

* варианты для выбора приведены в порядке вышеуказанных компонент.

ВОПРОС 53. Вычислите среднее арифметическое значение чисел 213; 171; 291. В ответе цифрами укажите число
Ответ: 225

ВОПРОС 54. Любое предположение о виде или параметрах неизвестного закона распределения называется …
– функцией распределения
– случайной величиной
– **статистической гипотезой**
– статистическим исследованием

ВОПРОС 55. Проверяемую статистическую гипотезу называют …
– дискретной
– **нулевой**

- конкурирующей
- медицинской
- случайной

ВОПРОС 56. Область отклонения основной гипотезы называется ...
- областью допустимых значений
- областью ковариации
- **критической областью**
- областью достоверности
- областью принятия гипотезы

ВОПРОС 57. Правило, по которому основная гипотеза отвергается или принимается называется ...
- стандартным отклонением
- **статистическим критерием**
- правдоподобием
- статистической гипотезой
- статистикой

ВОПРОС 58. Вероятность допустить ошибку 1-го рода, т.е. отвергнуть нулевую (основную) гипотезу, когда она верна, называется …
- вероятностью исследования
- **уровнем значимости критерия**
- размахом гипотезы
- мощностью критерия

ВОПРОС 59. Вероятность не допустить ошибку 2-го рода, т.е. отвергнуть нулевую (основную) гипотезу, когда она неверна, называется …
- размахом гипотезы
- уровнем значимости критерия
- вероятностью исследования
- **мощностью критерия**

ВОПРОС 60. Связь между двумя переменными – это …
среднее отклонение
- мощность
- **корреляция**
- среднее арифметическое
- дисперсия

ВОПРОС 61. Коэффициент корреляции Пирсона вычисляется по формуле ...
- $r = \frac{\sum_{i=1}^{n}(x_i-\overline{x})+(y_i-\overline{y})}{\left(\sum_{i=1}^{n}(x_i-\overline{x})^2\right)\cdot\left(\sum_{i=1}^{n}(y_i-\overline{y})^2\right)}$
- $\boldsymbol{r = \frac{\sum_{i=1}^{n}(x_i-\overline{x})(y_i-\overline{y})}{\left(\sum_{i=1}^{n}(x_i-\overline{x})^2\right)\cdot\left(\sum_{i=1}^{n}(y_i-\overline{y})^2\right)}}$
- $r = \frac{\sum_{i=1}^{n}(x_i-\overline{x})(y_i-\overline{y})}{\left(\sum_{i=1}^{n}(x_i-\overline{x})^2\right)+\left(\sum_{i=1}^{n}(y_i-\overline{y})^2\right)}$
- $r = \frac{\left(\sum_{i=1}^{n}(x_i-\overline{x})\right)\cdot\left(\sum_{i=1}^{n}(y_i-\overline{y})\right)}{\left(\sum_{i=1}^{n}(x_i-\overline{x})^2\right)\cdot\left(\sum_{i=1}^{n}(y_i-\overline{y})^2\right)}$

ВОПРОС 62. Коэффициент корреляции двух переменных равен -0,65, следовательно, ...
- переменные очень высоко коррелируют

- переменные очень слабо коррелируют
- переменные слабо коррелируют
- переменные высоко коррелируют
- **переменные средне коррелируют**

ВОПРОС 63. Статистическая зависимость среднего значения случайной величины от значений другой случайной величины или нескольких случайных величин называется …
- мощностью
- корреляцией
- дисперсией
- средним отклонением
- **регрессией**

ВОПРОС 64. Даны значения двух величин:
X: 1 2 3 4 5 6 7 8 9 10
Y: 10 9 8 7 6 5 4 3 2 1
Вычислите коэффициент корреляции $r = \frac{\sum_{i=1}^{n}(x_i-\overline{x})(y_i-\overline{y})}{(\sum_{i=1}^{n}(x_i-\overline{x})^2)+(\sum_{i=1}^{n}(y_i-\overline{y})^2)}$ этих величин (округлите ответ до сотых и укажите цифрами, используйте запятую)
Ответ: -1

ВОПРОС 65. Группировка, в которой группы образованы только по одному признаку - это:
- вторичная группировка
- **простая группировка**
- комбинационная группировка

ВОПРОС 66. Группировка статистических данных по способу построения классифицируется на:
- **простую и комбинационную**
- компьютерную и ручную
- первичную и вторичную

ВОПРОС 67. Группировка статистических данных по упорядоченности исходных данных классифицируется на:
- простую и комбинационную
- **первичную и вторичную**
- компьютерную и ручную

ВОПРОС 68. Процесс образования новых групп на основе группировки, произведенной по первичным данным - это:
- комбинационная группировка
- **вторичная группировка**
- простая группировка

ВОПРОС 69. Разбиение разнородной совокупности единиц наблюдения на отдельные качественно однородные группы и выявление на этой основе социально-экономических типов явлений - это:
- структурная группировка
- **типологическая группировка**
- аналитическая группировка

ВОПРОС 70. Интенсивные показатели используются для:

- сравнения различных совокупностей
- характеристики структуры изучаемой совокупности
- выявления закономерностей в течение различных заболеваний
- **оценки динамики изучаемого явления**

ВОПРОС 71. Экстенсивные показатели используются для:
- сравнения различных совокупностей
- **характеристики удельного веса составляющих признаков в изучаемой совокупности**
- характеристики структуры изучаемого явления

ВОПРОС 72. Показатели наглядности используются для:
- **сравнения размеров признака в изучаемых совокупностях**
- расчетов обеспеченности населения медицинской помощью
- оценки структуры совокупности
- оценки динамики изучаемого процесса

ВОПРОС 73. Показатели соотношения используются для:
- расчета частоты возникновения заболеваний
- **расчета обеспеченности населения различными видами медицинской помощи (кадры, лекарственные препараты, ...)**
- расчета структуры изучаемой совокупности

ВОПРОС 74. Заболеваемость студентов желудочно-кишечными заболеваниями за определенный период (год) - это показатель:
- наглядности
- **интенсивный**
- соотношения
- экстенсивный

ВОПРОС 75. Обеспеченность населения койками - это показатель:
- интенсивный
- наглядности
- экстенсивный
- **соотношения**

ВОПРОС 76. Распределение населения города Н. по возрастным группам - это показатель:
- **экстенсивный**
- интенсивный
- наглядности
- соотношения

ВОПРОС 77. Научная обработка первичных данных с целью получения обобщенных характеристик изучаемого социально-экономического явления по ряду существенных для него признаков с целью выявления типичных черт и закономерностей, присущих изучаемому явлению в целом - это:
- распределение статистических данных
- вычисление абсолютных и относительных показателей
- **сводка статистических данных**

ВОПРОС 78. Сводка статистических данных по глубине и точности обработки материалов классифицируется на:

- **простую и сложную**
- централизованную и децентрализованную
- компьютерную и ручную

ВОПРОС 79. Сводка статистических данных по технике исполнения классифицируется на:

- простую и сложную
- **компьютерную и ручную**
- централизованную и децентрализованную

ВОПРОС 80. Сводка статистических данных по форме обработки материалов классифицируется на:

- **централизованную и децентрализованную**
- компьютерную и ручную
- простую и сложную

ВОПРОС 81. Операция по подсчету общих итогов по совокупности единиц наблюдения и оформление этого материала в статистических таблицах - это:

- централизованная сводка
- ручная сводка
- **простая сводка**
- компьютерная сводка
- сложная сводка
- децентрализованная сводка

ВОПРОС 82. Научная деятельность, направленная на выявление и изучение возможных альтернатив будущего развития и структуры его вероятных траекторий называется …

- **прогнозированием**
- наблюдением
- экспериментом
- сбором данных

Приложение 2

Типовые практические задания[‡]

(ОПК-1.4, ОПК-6.3 (уметь …))

Относительные статистические величины

ЗАДАЧА 1.1. В районе А в текущем году было зарегистрировано 500 случаев инфекционных заболеваний, из них: эпидемического паротита – 60 случаев; кори – 100 случаев; прочих инфекционных заболеваний – 340 случаев. Необходимо определить структуру инфекционных заболеваний.

Решение.

Вся совокупность – 500 случаев инфекционных заболеваний принимается за 100%, составные части определяются как искомые. Удельный вес случаев эпидемического паротита составит:

$$\frac{60}{500} \cdot 100\% = 12\% .$$

Аналогично рассчитывается удельный вес других заболеваний.

Ответ: эпидемический паротит – 12%, кори – 20%, прочих инфекционных заболеваний – 68%.

ЗАДАЧА 1.2. В городе проживает 120000 человек (среда). В предыдущем году родилось 108 детей (явление). Определить показатель рождаемости (рассчитывается на 1000 населения).

Решение.

Рождаемость в городе составила

$$\frac{108}{120\ 000} \cdot 1\ 000 = 0,9 .$$

Ответ: 0,9.

ЗАДАЧА 1.3. В городе 120000 населения, общее число терапевтических коек – 300. Число коек – совокупность № 1, численность населения – совокупность № 2. Требуется рассчитать обеспеченность населения терапевтическими койками.

Решение.

$$\text{Показатель соотношения} = \frac{300}{120\ 000} \cdot 10\ 000 = 25 .$$

Ответ: на 10000 населения в городе приходится 25 терапевтических коек / обеспеченность населения города терапевтическими койками равна 25 коек на 10000 населения.

ЗАДАЧА 1.4. Рассчитать и представить графически показатели наглядности для уровней госпитализации в больничные учреждения городов Н. и К. в динамике за 5 лет наблюдения (на 100 человек населения):

Показатели	Годы наблюдения				
	1	2	3	4	5
Уровень госпитализации в городе Н.	24,4	22,8	21,2	20,5	20,78
Уровень госпитализации в городе К.	30	32	34	38	40

Решение.

1) Показатель наглядности для второго года:

[‡] Приведен один из способов решения задач

$$24,4 - 100\%$$
$$22,8 - X$$

следовательно,

$$X = \frac{22,8 \cdot 100\%}{24,4} \approx 93,44\% .$$

2) Показатель наглядности для третьего года:

$$24,4 - 100\%$$
$$21,2 - X$$

следовательно,

$$X = \frac{21,2 \cdot 100\%}{24,4} \approx 86,9\% .$$

3) Показатель наглядности для четвертого года:

$$24,4 - 100\%$$
$$20,5 - X$$

следовательно,

$$X = \frac{20,5 \cdot 100\%}{24,4} \approx 84\% .$$

4) Показатель наглядности для пятого года:

$$24,4 - 100\%$$
$$20,78 - X$$

следовательно,

$$X = \frac{20,78 \cdot 100\%}{24,4} \approx 84,8\% .$$

Аналогично вычислены показатели наглядности для уровня госпитализации в городе К.

Показатели	Годы				
	1	2	3	4	5
Уровень госпитализации в городе Н.	24,4	22,8	21,2	20,5	20,78
Показатель наглядности, %	100	93,44	86,9	84	84,8
Уровень госпитализации в городе К.	30	32	34	38	40
Показатель наглядности, %	100	106,75	113,3	126,7	133,3

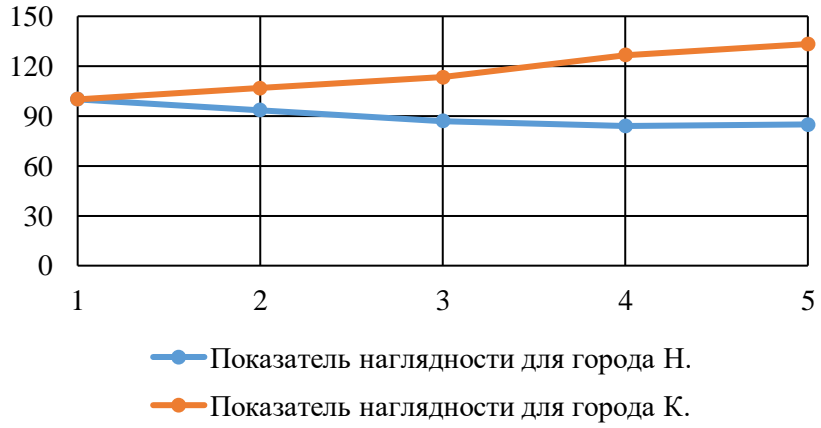

На рисунке приведена динамика показатели наглядности для уровней госпитализации в больничные учреждения городов Н. и К.

Ответ: в динамике за 5 лет наблюдения уровень госпитализации больных в

городе Н. снижается, а в городе К. повышается.

ЗАДАЧА 1.5. Сравнить и представить графически число коек в больницах А (300 коек), Б (450 коек) и В (600 коек).

Решение.

Принимаем число коек в больнице А (300 коек) за 100%, тогда для больницы Б показатель наглядности составит:

$$300 - 100\%$$

$$450 - X;$$

$$X = \frac{450 \cdot 100\%}{300} \approx 150\% \ .$$

Аналогично рассчитывается показатель наглядности для больницы В, он составил 200%.

Больница	Число коек	Показатель наглядности, %
А	300	100
Б	450	150
В	600	200

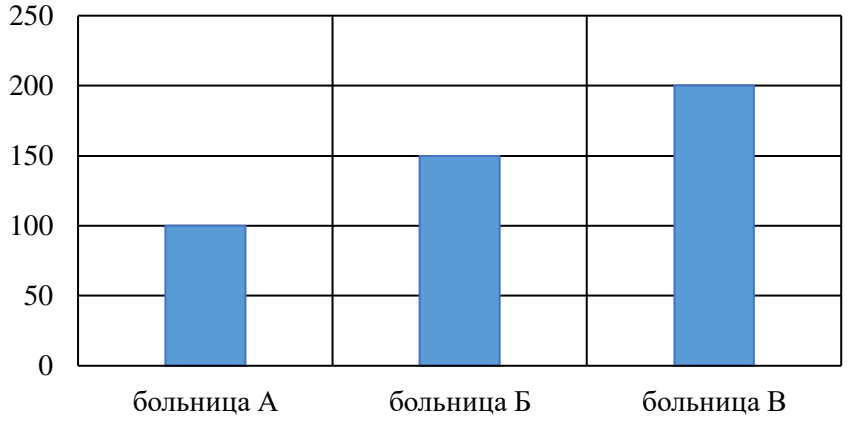

На рисунке приведено сравнение числа коек в больницах А, Б, В города Н.

Таким образом, число коек в больнице Б на 50%, а в больнице В на 100% больше, чем в больнице А.

Математическая вероятность события

ЗАДАЧА 2.1. Автомобильный номер содержит три цифры (на буквы не обращаем внимание). Считая все варианты от 000 до 999 равновозможными, найти вероятность того, что выбранный наудачу номер:

а) кончается на девятку;

б) начинается с пятерки и кончается на девятку;

в) не содержит единицу;

г) состоит из трех различных цифр;

д) имеет сумму цифр 25;

е) содержит цифру, меньшую 4.

Решение.

A – событие, выбран нужный номер

$P(A) = \frac{m}{n}$ – вероятность того, что событие A произойдет, где m – число случаев, благоприятствующих событию A, n – общее число случаев.

а) Благоприятствующие событию A исходы:

000-099: 009, 019, 029, 039, …, 099 (10 исходов),

100-199: 109, 119, 129, 139, …. 199 (10 исходов),

…

900-999: 909, 919, 929, 939, …. 999 (10 исходов).

Таким образом, $m = \underbrace{10}_{\text{для } 000-099} + \underbrace{10}_{\text{для } 100-199} + \cdots + \underbrace{10}_{\text{для } 900-999} = 10 \cdot 10 = 100.$

$n = 1000$ – всего возможных номеров 000-999.

$$P(A) = \frac{100}{1000} = \frac{1}{10} = 0{,}1.$$

б) Благоприятствующие событию A исходы (5*9):

509, 519, 529, …, 599 (10 исходов).

Таким образом, $m = 10$.

$n = 1000$ – всего возможных номеров 000-999.

$$P(A) = \frac{10}{1000} = \frac{1}{100} = 0{,}01.$$

в) B – событие, выбранный номер содержит единицу, то есть $B = \overline{A}$.

$P(A) + P(\overline{A}) = 1$ (сумма вероятностей противоположных событий равна единице),

то есть $P(A) = 1 - P(B)$.

Благоприятствующие событию B исходы:

000-099: 001, 010, 011, 012, …, 019, 021, 031, …, 091 (19 исходов),

100-199: все (100 исходов),

…

900-999: 901, 910, 911, 912, …, 919, 921, 931, …, 991 (19 исходов).

Таким образом, $m = \underbrace{19}_{\text{для } 000-099} + \underbrace{100}_{\text{для } 100-199} + \underbrace{19}_{\text{для } 200-299} + \cdots + \underbrace{19}_{\text{для } 900-999} = 19 \cdot 9 + 100 = 271.$

$n = 1000$ – всего возможных номеров 000-999.

$$P(B) = \frac{271}{1000} = 0{,}271,\ P(A) = 1 - 0{,}271 = 0{,}729.$$

г) B – событие, выбранный номер содержит повторяющие цифры, то есть $B = \overline{A}$.

$P(A) + P(\overline{A}) = 1$ (сумма вероятностей противоположных событий равна единице),

то есть $P(A) = 1 - P(B)$.

Благоприятствующие событию B исходы:

000-099: 001, 002, …, 009, 010, 020, …, 090, 011, 022, …, 099 ($10 + 9 + 9 = 28$ исходов),

100-199: … (28 исходов),

…

900-999: … (28 исходов).

Таким образом, $m = \underbrace{28}_{\text{для } 000-099} + \underbrace{128}_{\text{для } 100-199} + \cdots + \underbrace{28}_{\text{для } 900-999} = 28 \cdot 10 = 280.$

$n = 1000$ – всего возможных номеров 000-999.

$$P(B) = \frac{280}{1000} = 0{,}28,\ P(A) = 1 - 0{,}28 = 0{,}72.$$

д) Благоприятствующие событию A исходы:

000-099: нет (максимальная сумма $0 + 9 + 9 = 18$) (0 исходов),

100-199: нет (максимальная сумма $1 + 9 + 9 = 19$) (10 исходов),

…

600-699: нет (максимальная сумма $6 + 9 + 9 = 24$) (0 исходов),

700-799: 799 ($7 + 9 + 9 = 25$) (1 исход),

800-899: 889, 898 (2 исхода),

900-999: 979, 988, 997 (3 исхода).

Таким образом, $m = \underbrace{0}_{\text{для } 000-099} + \underbrace{0}_{\text{для } 100-199} + \cdots + \underbrace{0}_{\text{для } 600-699} + \underbrace{1}_{\text{для } 700-799} + \underbrace{2}_{\text{для } 800-899} + \underbrace{3}_{\text{для } 900-999} = 6.$

$n = 1000$ – всего возможных номеров 000-999.

$$P(A) = \frac{6}{1000} = \frac{3}{500} = 0{,}006.$$

е) Благоприятствующие событию A исходы:

000-099: все (первая цифра 0 меньше 4) (100 исходов),

…

300-399: все (100 исходов),

400-499: 400-439 (вторая цифра 0, или 1, или 2, или 3 меньше 4), 440, 441, 442, 443, 450, 451, 452, 453, …, 490, 491, 492, 493 (третья цифра 0, или 1, или 2, или 3 меньше 4) ($40 + 4 \cdot 6 = 64$ исхода),

…

900-999: аналогично (64 исхода).

Таким образом, $m = \underbrace{100}_{\text{для } 000-099} + \cdots + \underbrace{100}_{\text{для } 300-399} + \underbrace{64}_{\text{для } 400-499} + \cdots + \underbrace{64}_{\text{для } 900-999} = 100 \cdot 4 + 64 \cdot 6 = 784$.

$n = 1000$ – всего возможных номеров 000-999.

$$P(A) = \frac{784}{1000} = \frac{98}{125} = 0{,}784.$$

Ответ: а) 0,1; б) 0,01; в) 0,729; г) 0,72; д) 0,006; е) 0,784.

ЗАДАЧА 2.2. Бросают одновременно две игральные кости. Найти вероятность того, что:

а) произведение выпавших очков четно;

б) сумма выпавших очков равна 15;

в) произведение выпавших очков равно 15.

Решение.

A – событие, указанное в условии.

$P(A) = \frac{m}{n}$ – вероятность того, что событие A произойдет, где m – число случаев, благоприятствующих событию A, n – общее число случаев.

а) Благоприятствующие событию A исходы:

на первом кубике 1: 1/2, 1/4, 1/6 (3 исхода),

на первом кубике 2: 2/1, 2/2, 2/3, 2/4, 2/5, 2/6 (6 исходов),

на первом кубике 3: 3/2, 3/4, 3/6 (3 исхода),

на первом кубике 4: 4/1, 4/2, 4/3, 4/4, 4/5, 4/6 (6 исходов),

на первом кубике 5: 5/2, 5/4, 5/6 (3 исхода),

на первом кубике 6: 6/1, 6/2, 6/3, 6/4, 6/5, 6/6 (6 исходов),

Таким образом, $m = \underbrace{3}_{\text{для } 1/} + \underbrace{6}_{\text{для } 2/} + \underbrace{3}_{\text{для } 3/} + \underbrace{6}_{\text{для } 4/} + \underbrace{3}_{\text{для } 5/} + \underbrace{6}_{\text{для } 6/} = 27$.

$n = \tilde{A}_6^2 = 6^2 = 36$ – всего возможных комбинаций двух кубиков.

$$P(A) = \frac{27}{36} = \frac{3}{4} = 0{,}75.$$

б) Максимальная сумма выпавших значений $6 + 6 < 15$. Таким образом, $m = 0$.

$n = \tilde{A}_6^2 = 6^2 = 36$ – всего возможных комбинаций двух кубиков.

$$P(A) = \frac{0}{36} = 0.$$

в) Благоприятствующие событию A исходы: 3/5, 5/3 (2 исхода). Таким образом, $m = 2$.

$n = \tilde{A}_6^2 = 6^2 = 36$ – всего возможных комбинаций двух кубиков.

$$P(A) = \frac{2}{36} = \frac{1}{18} \approx 0{,}056.$$

Ответ: а) 0,75; б) 0; в) $\boldsymbol{\frac{1}{18} \approx 0{,}056}$.

ЗАДАЧА 2.3. На каждой из десяти одинаковых карточек написана одна из следующих букв: а, т, т, е, с, т, а, ц, и, я. Карточки тщательно перемещены. Найти вероятность того, что на четырех, вытянутых по одной и расположенных "в одну линию" карточках, можно будет прочесть слово "тест".

Решение.

A – событие, на четырех, вытянутых по одной и расположенных "в одну линию" карточках, можно будет прочесть слово "тест".

$P(A) = \frac{m}{n}$ – вероятность того, что событие A произойдет, где m – число случаев, благоприятствующих событию A, n – общее число случаев.

Слово «тест» состоит из 3 различных букв: «т» (встречается 2 раза), «е» (встречается 1 раз), «с» (встречается 1 раз). В десяти существующих карточек есть 3 карточки с буквой «т», 1 карточка с буквой «е», 1 карточка с буквой «с». Таким образом, $m = A_3^2 \cdot A_1^1 \cdot A_1^1 = \frac{3!}{(3-2)!} \cdot \frac{1!}{(1-1)!} \cdot \frac{1!}{(1-1)!} = 2 \cdot 3 = 6.$ $n = A_{10}^4 = \frac{10!}{(10-4)!} = \frac{10!}{6!} = 7 \cdot 8 \cdot 9 \cdot 10 = 5040$ – количество слов из четырех букв из 10 карточек.

$$P(A) = \frac{6}{5040} = \frac{1}{840} \approx 0{,}0012.$$

Ответ: $\mathbf{\frac{1}{840} \approx 0{,}0012.}$

ЗАДАЧА 2.4. Футбольную секцию помещают 33 человека, среди них два брата - Федор и Сергей. Посещающих секцию случайным образом делят на три команды по 11 человек в каждой. Найдите вероятность того, что Федор и Сергей окажутся в одной команде.

Решение.

A – событие, Федор и Сергей окажутся в одной команде.

$P(A) = \frac{m}{n}$ – вероятность того, что событие A произойдет, где m – число случаев, благоприятствующих событию A, n – общее число случаев.

Посещающих секцию деля на 3 команды по 11 человек. Федор попадет в некоторую команду, то есть наступление события A означает, что Сергей окажется в числе оставшихся 10 человек команды, к которой окажется Федор, то есть $m = 1$, $n = 10$.

$$P(A) = \frac{1}{10} = 0{,}1.$$

Ответ: 0,1.

ЗАДАЧА 2.5. Из вазы, в которой стоят 10 красных и 5 белых гвоздик.

а) Наугад выбирают 4 цветка. Какова вероятность, что будут выбраны 2 красные и 2 белые гвоздики?

б) Наугад выбирают 8 цветов. Какова вероятность, что будут выбраны 5 красных и 3 белые гвоздики?

в) Наугад выбирают 9 цветков. Какова вероятность, что будут выбраны 3 красные и 6 белых гвоздик?

Решение.

A – событие, указанное в условии.

$P(A) = \frac{m}{n}$ – вероятность того, что событие A произойдет, где m – число случаев, благоприятствующих событию A, n – общее число случаев.

а) Необходимо выбрать 2 красные (всего 10) и 2 белые (всего 5) гвоздики, то есть $m = C_{10}^2 \cdot C_5^2 = \frac{10!}{2! \cdot (10-2)!} \cdot \frac{5!}{2! \cdot (5-2)!} = \frac{9 \cdot 10}{2} \cdot \frac{4 \cdot 5}{2} = 450.$ $n = C_{15}^4 = \frac{15!}{4! \cdot (15-4)!} = \frac{12 \cdot 13 \cdot 14 \cdot 15}{1 \cdot 2 \cdot 3 \cdot 4} = 1365$ – всего возможно букетов по 4 цветка из 10.

$$P(A) = \frac{450}{1365} = \frac{30}{91} \approx 0{,}33.$$

б) Необходимо выбрать 5 красные (всего 10) и 3 белые (всего 5) гвоздики, то есть $m = C_{10}^5 \cdot C_5^3 = \frac{10!}{5! \cdot (10-5)!} \cdot \frac{5!}{3! \cdot (5-3)!} = \frac{6 \cdot 7 \cdot 8 \cdot 9 \cdot 10}{1 \cdot 2 \cdot 3 \cdot 4 \cdot 5} \cdot \frac{3 \cdot 4 \cdot 5}{1 \cdot 2 \cdot 3} = 2520.$ $n = C_{15}^8 = \frac{15!}{8! \cdot (15-8)!} = \frac{8 \cdot 9 \cdot 10 \cdot 11 \cdot 12 \cdot 13 \cdot 14 \cdot 15}{1 \cdot 2 \cdot 3 \cdot 4 \cdot 5 \cdot 6 \cdot 7 \cdot 8} = 6435$ – всего возможно букетов по 8 цветков из 10.

$$P(A) = \frac{2520}{6435} = \frac{56}{143} \approx 0{,}39.$$

в) Необходимо выбрать 3 красные (всего 10) и 6 белые (всего 5 (!)) гвоздики, то есть A – это невозможное событие, то есть $P(A) = 0$.

Ответ: а) $\frac{30}{91} \approx 0,33$; б) $\frac{56}{143} \approx 0,39$; в) 0.

ЗАДАЧА 2.6. Два стрелка независимо друг от друга стреляют по мишени. Вероятность попадания первого стрелка равна 0,7, второго - 0,8. Какова вероятность:

а) хотя бы одного попадания;

б) ровно одного попадания;

в) двух попаданий,

если каждый сделал по одному выстрелу.

Решение.

A – событие, первый стрелок попадет по мишени: $P(A) = 0{,}7$,

$\overline{A}$– событие, первый стрелок не попадет по мишени: $P(\overline{A}) = 1 - P(A) = 0{,}3$,

B – событие, второй стрелок попадет по мишени: $P(B) = 0{,}8$,

$\overline{B}$ – событие, второй стрелок не попадет по мишени: $P(\overline{B}) = 1 - P(B) = 0{,}2$.

События A и B являются независимыми.

а) C – событие, хотя бы один из стрелков попадет по мишени, то есть $C = A \cdot B + A \cdot \overline{B} + \overline{A} \cdot B$.

$$P(C) = P(A \cdot B + A \cdot \overline{B} + \overline{A} \cdot B) = P(A \cdot B) + P(A \cdot \overline{B}) + P(\overline{A} \cdot B) = P(A) \cdot P(B) + P(A) \cdot P(\overline{B}) + P(\overline{A}) \cdot P(B) = 0{,}7 \cdot 0{,}8 + 0{,}7 \cdot 0{,}2 + 0{,}3 \cdot 0{,}8 = 0{,}94.$$

б) D – событие, только один из стрелков попадет по мишени, то есть $D = A \cdot \overline{B} + \overline{A} \cdot B$.

$$P(D) = P(A \cdot \overline{B} + \overline{A} \cdot B) = P(A \cdot \overline{B}) + P(\overline{A} \cdot B) = P(A) \cdot P(\overline{B}) + P(\overline{A}) \cdot P(B) = 0{,}7 \cdot 0{,}2 + 0{,}3 \cdot 0{,}8 = 0{,}38.$$

в) E – событие, оба стрелка попали по мишени, то есть $E = A \cdot B$.

$$P(E) = P(A \cdot B) = P(A) \cdot P(B) = 0{,}7 \cdot 0{,}8 = 0{,}56.$$

Ответ: а) 0,94; б) 0,38; в) 0,56.

ЗАДАЧА 2.7. Жители одного провинциального города ежедневно могут посещать открытый плавательный бассейн. Вероятность того, что в воскресенье будет меньше 150 посетителей, равна 0,85, а вероятность того, что их будет меньше 100, равна 0,35. Найдите вероятность того, что число посетителей будет от 100 до 149.

Решение.

A – событие, в воскресенье в плавательном бассейне будет меньше 150 посетителей: $P(A) = 0{,}85$,

B – событие, в воскресенье в плавательном бассейне будет меньше 100 посетителей: $P(B) = 0{,}35$,

C – событие, в воскресенье в плавательном бассейне от 100 до 149 посетителей, то есть $A = B + C$, следовательно, $C = A - B$. Так как события A, B и C независимы, то

$$P(C) = P(A - B) = P(A) - P(B) = 0{,}85 - 0{,}35 = 0{,}5.$$

Ответ: 0,5.

ЗАДАЧА 2.8. Первая лампочка может перегореть с вероятностью 0,18, вторая - 0,15. Найти вероятность того, что:

а) обе лампочки перегорели;

б) горит хотя бы одна лампочка;

в) обе лампочки горят;

г) горит только первая лампочка, а вторая перегорела

д) горит только вторая лампочка, а первая перегорела.

Решение.

A – событие, первая лампочка перегорела: $P(A) = 0{,}18$,

$\overline{A}$– событие, первая лампочка горит: $P(\overline{A}) = 1 - P(A) = 0{,}82$,

B – событие, вторая лампочка перегорела: $P(B) = 0{,}15$,

$\overline{B}$ – событие, вторая лампочка горит: $P(\overline{B}) = 1 - P(B) = 0{,}85$.

События A и B являются независимыми.

а) C – событие, обе лампочки перегорели, то есть $C = A \cdot B$.

$$P(C) = P(A \cdot B) = P(A) \cdot P(B) = 0{,}18 \cdot 0{,}15 = 0{,}027.$$

б) D – событие, горит хотя бы одна лампочка, то есть $D = \overline{A} \cdot \overline{B} + A \cdot \overline{B} + \overline{A} \cdot B$.

$$P(D) = P(\overline{A} \cdot \overline{B} + A \cdot \overline{B} + \overline{A} \cdot B) = P(\overline{A} \cdot \overline{B}) + P(A \cdot \overline{B}) + P(\overline{A} \cdot B) = P(\overline{A}) \cdot P(\overline{B}) + P(A) \cdot P(\overline{B}) + P(\overline{A}) \cdot P(B) = 0{,}82 \cdot 0{,}85 + 0{,}18 \cdot 0{,}85 + 0{,}82 \cdot 0{,}15 = 0{,}973.$$

в) E – событие, обе лампочки горят, то есть $E = \overline{A} \cdot \overline{B}$.

$$P(E) = P(\overline{A} \cdot \overline{B}) = P(\overline{A}) \cdot P(\overline{B}) = 0{,}82 \cdot 0{,}85 = 0{,}697.$$

г) F – событие, горит только первая лампочка, а вторая перегорела, то есть $F = \overline{A} \cdot B$.

$$P(F) = P(\overline{A} \cdot B) = P(\overline{A}) \cdot P(B) = 0{,}82 \cdot 0{,}15 = 0{,}123.$$

д) G – событие, горит только вторая лампочка, а первая перегорела, то есть $G = A \cdot \overline{B}$.

$$P(G) = P(A \cdot \overline{B}) = P(A) \cdot P(\overline{B}) = 0{,}18 \cdot 0{,}85 = 0{,}153.$$

Ответ: а) 0,027; б) 0,973; в) 0,697; г) 0,123; д) 0,153.

ЗАДАЧА 2.9. В торговом центре два одинаковых автомата продают лимонад. Вероятность того, что к концу дня в автомате закончится лимонад, равна 0,2. Вероятность того, что лимонад закончится в обоих автоматах, равна 0,09. Найти вероятность того, что к концу дня лимонад останется в обоих автоматах.

Решение.

A – событие, в первом автомате к концу дня закончится лимонад: $P(A) = 0{,}2$,

B – событие, во втором автомате к концу дня закончится лимонад: $P(B) = 0{,}2$,

События A и B являются зависимыми.

C – событие, к концу дня в обоих автоматах закончится лимонад, то есть $C = A \cdot B$: $P(C) = 0{,}09$

D – событие, к концу дня в обоих автоматах останется лимонад,

E – событие, к концу дня в обоих автоматах закончится лимонад ($D = \overline{E}$), то есть $E = A + B$.

$$P(E) = P(A + B) = P(A) + P(B) - P(A \cdot B) = P(A) + P(B) - P(C) = 0{,}2 + 0{,}2 - 0{,}09 = 0{,}31.$$

$$P(D) = 1 - P(E) = 1 - 0{,}31 = 0{,}69.$$

Ответ: 0,69.

ЗАДАЧА 2.10. Вероятность того, что новая кофемолка прослужит больше года, равна 0,93. Вероятность того, что она прослужит больше двух лет, равна 0,81. Найти вероятность того, что кофемолка прослужит меньше двух лет, но больше года.

Решение.

A – событие, кофемолка прослужит больше года: $P(A) = 0{,}93$,

B – событие, кофемолка прослужит больше двух лет: $P(B) = 0{,}81$,

C – событие, кофемолка прослужит меньше двух лет, но больше года, то есть $A = B + C$, следовательно, $C = A - B$. Так как события A, B и C независимы, то

$$P(C) = P(A - B) = P(A) - P(B) = 0{,}93 - 0{,}81 = 0{,}12.$$

Ответ: 0,12.

ЗАДАЧА 2.11. В билет входят 3 вопроса из 50 экзаменационных вопросов. Студент не знает 20 вопросов. Какова вероятность того, что в билете ему:

а) все вопросы будут известны;

б) будет известен хотя бы один вопрос?

Решение.

A – событие, студент знает вопрос ($50 - 20 = 30$ вопросов),

$\overline{A}$ – событие, студент не знает вопрос (20 вопросов).

а) C – событие, студент знает все три вопроса, то есть $C = A \cdot A \cdot A$.

$$P(C) = P(A \cdot A \cdot A) = P(A) \cdot P_A(A \cdot A) = P(A) \cdot P_A(A) \cdot P_{A \cdot A}(A) = \frac{30}{50} \cdot \frac{29}{49} \cdot \frac{28}{48} = \frac{24360}{117600} = \frac{29}{140} \approx 0{,}207.$$

б) D – событие, из трех вопросов студент знает хотя бы один вопрос,

E – событие, студент не знает ни одного вопроса ($D = \overline{E}$), то есть $E = \overline{A} \cdot \overline{A} \cdot \overline{A}$.

$$P(E) = P(\overline{A} \cdot \overline{A} \cdot \overline{A}) = P(\overline{A}) \cdot P_{\overline{A}}(\overline{A} \cdot \overline{A}) = P(\overline{A}) \cdot P_{\overline{A}}(\overline{A}) \cdot P_{\overline{A} \cdot \overline{A}}(\overline{A}) = \frac{20}{50} \cdot \frac{19}{49} \cdot \frac{18}{48} = \frac{6840}{117600} = \frac{57}{980} \approx 0{,}058.$$

$$P(D) = 1 - P(E) = 1 - \frac{57}{980} = \frac{923}{980} \approx 0{,}942.$$

Ответ: а) $\frac{29}{140} \approx 0{,}207$; б) $\frac{923}{980} \approx 0{,}942$.

Случайные величины и их характеристики

ЗАДАЧА 3.1. В коробке находятся 50 лотерейных билетов, среди которых 12 выигрышных, причём 2 из них выигрывают по 1000 рублей, а остальные – по 100 рублей. Составить закон распределения случайной величины X – размера выигрыша, если из коробки наугад извлекается один билет. Вычислить математическое ожидание, среднее квадратическое отклонение случайное величины X. Составить функцию распределения случайной величины X. Нарисовать графики полигона распределения вероятностей и функции распределения случайной величины X.

Решение.

Возможные значения случайной величины X – размер выигрыша на один билет – равна:

0 (если билет не выиграл);
100 (если на билет выпал выигрыш 100 рублей);
1000 (если на билет выпал выигрыш 1000 рублей).

Учитывая, что из 50 билетов число невыигрышных билетов составляет $50 - 12 = 38$, вычислим вероятности соответствующих выигрышей:

$$P(X = 0) = \frac{38}{50} = \frac{19}{25} = 0{,}76;$$

$$P(X = 100) = \frac{10}{50} = \frac{1}{5} = 0{,}2;$$

$$P(X = 1000) = \frac{2}{50} = \frac{1}{25} = 0{,}04.$$

Таким образом, получаем следующий **закон распределения вероятностей**:

X:

x_i	0	100	1000
p_i	0,76	0,2	0,04

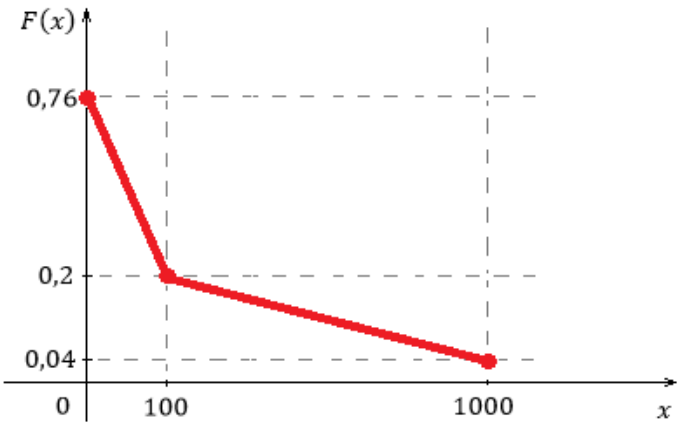

Полигон распределения вероятностей случайной величины X:

Перейдем к вычислению **характеристик**:

$$\boldsymbol{M(X) = 0 \cdot 0,76 + 100 \cdot 0,2 + 1000 \cdot 0,04 = 60,}$$

$$M(X^2) = 0^2 \cdot 0{,}76 + 100^2 \cdot 0{,}2 + 1000^2 \cdot 0{,}04 = 42000,$$

$$D(X) = M(X^2) - \left(M(X)\right)^2 = 42000 - 60^2 = 38400,$$

$$\boldsymbol{\sigma = \sqrt{38400} \approx 195,96.}$$

Перейдем к функции распределения случайной величины X: $F(x) = P(X < x)$:

если $x \leq 0$, то, очевидно, $F(x) = P(X < 0) = 0$;

если $0 < x \leq 100$, то $F(x) = P(X < 100) = P(X = 0) = 0{,}76$;

если $100 < x \leq 1000$, то $F(x) = P(X < 1000) = P(X = 0) + P(X = 100) = 0{,}76 + 0{,}2 = 0{,}96$;

если $x > 1000$, то $F(x) = P(X < x) = \left(P(X = 0) + P(X = 100)\right) + P(X = 1000) = 0{,}96 + 0{,}04 = 1$.

Таким образом, получили следующую **функцию распределения** случайной величины X:

$$\boldsymbol{F(x) = \begin{cases} 0 \text{ при } x \leq 0; \\ 0,76 \text{ при } 0 < x \leq 100; \\ 0,96 \text{ при } 100 < x \leq 1000; \\ 1 \text{ при } x > 1000. \end{cases}}$$

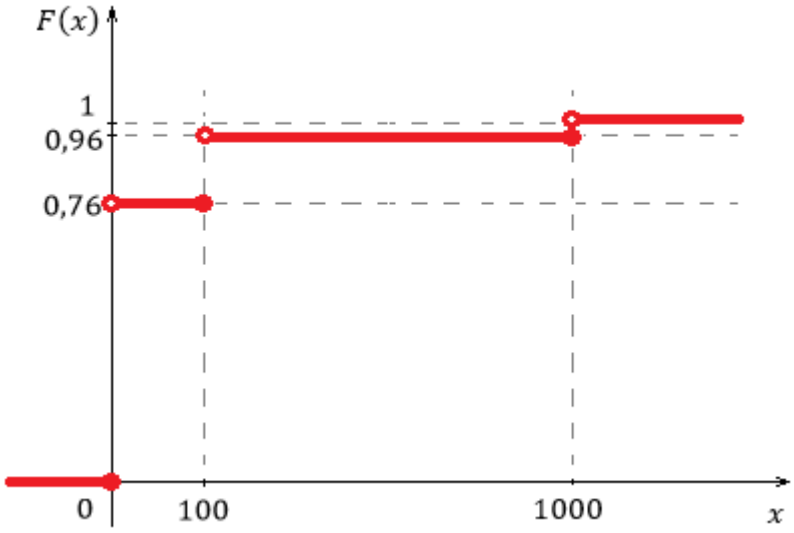

График функции распределения случайной величины X:

ЗАДАЧА 3.2. Независимые случайные величины X и Y заданы следующими законами распределения:

X принимает значения 5, 2, 4 с вероятностями 0,6, 0,1, 0,3 соответственно;

Y принимает значения 7, 9 с вероятностями 0,8, 0,2 соответственно.

Составить законы распределения случайных величин X+Y, 2X. X*Y. Вычислить математическое ожидание, среднее квадратическое отклонение случайное величины X+Y. Составить функцию распределения случайной величины 2X. Нарисовать графики полигона распределения вероятностей и функции распределения случайной величины 2X.

Решение.

Закон распределения вероятностей дискретной случайной величины X:

$\boldsymbol{X}$:	x_i	2	4	5
	p_i	0,1	0,3	0,6

Закон распределения вероятностей дискретной случайной величины Y:

$\boldsymbol{Y}$:	y_j	7	9
	p'_j	0,8	0,2

Составим вспомогательную таблицу для ряда распределения случайной величины $Z = X + Y$:

y_j // p'_j / x_i // p_i	**7** **0,8**	**9** **0,2**
2 **0,1**	9 0,08	11 0,02
4 **0,3**	11 0,24	13 0,06
5 **0,6**	12 0,48	14 0,12

Таким образом, случайная величина Z имеет следующий **закон распределения вероятностей:**

$\boldsymbol{Z}$:

$\boldsymbol{z_i}$	**9**	**11**	**12**	**13**	**14**
$\boldsymbol{p_i}$	**0,08**	**0,26**	**0,48**	**0,06**	**0,12**

Закон распределения вероятностей дискретной случайной величины $U = 2X$:

$\boldsymbol{U}$:

$\boldsymbol{u_i}$	**4**	**8**	**10**
$\boldsymbol{p_i}$	**0,1**	**0,3**	**0,6**

Составим вспомогательную таблицу для ряда распределения случайной величины $V = X \cdot Y$:

y_j // p'_j / x_i // p_i	**7** **0,8**	**9** **0,2**
2 **0,1**	14 0,08	18 0,02
4 **0,3**	28 0,24	36 0,06
5 **0,6**	35 0,48	45 0,12

Таким образом, случайная величина V имеет следующий **закон распределения вероятностей:**

$\boldsymbol{V}$:

$\boldsymbol{v_i}$	**14**	**18**	**28**	**35**	**36**	**45**
$\boldsymbol{p_i}$	**0,08**	**0,02**	**0,24**	**0,48**	**0,06**	**0,12**

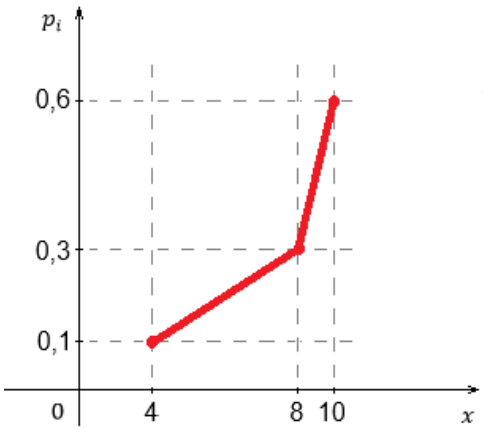

Полигон распределения вероятностей случайной величины U:

Перейдем к вычислению **характеристик**:

$$\boldsymbol{M(U) = 4 \cdot 0,1 + 8 \cdot 0,3 + 10 \cdot 0,6 = 8,8,}$$

$$M(U^2) = 4^2 \cdot 0{,}1 + 8^2 \cdot 0{,}3 + 10^2 \cdot 0{,}6 = 80{,}8,$$

$$D(U) = M(U^2) - \left(M(U)\right)^2 = 80{,}8 - 8{,}8^2 = 3{,}36,$$

$$\boldsymbol{\sigma = \sqrt{3,36} \approx 1,83.}$$

Перейдем к функции распределения случайной величины U: $F(x) = P(U < x)$:

если $x \leq 4$, то, очевидно, $F(x) = P(U < 4) = 0$;

если $4 < x \leq 8$, то $F(x) = P(U < 8) = P(U = 4) = 0{,}1$;

если $8 < x \leq 10$, то $F(x) = P(U < 10) = P(U = 4) + P(U = 8) = 0{,}1 + 0{,}3 = 0{,}4$;

если $x > 10$, то $F(x) = P(U < x) = \left(P(U = 4) + P(U = 8)\right) + P(U = 10) = 0{,}4 + 0{,}6 = 1$.

Таким образом, получили следующую **функцию распределения** случайной величины U:

$$\boldsymbol{F(x) = \begin{cases} 0 \text{ при } x \leq 4; \\ 0,1 \text{ при } 4 < x \leq 8; \\ 0,4 \text{ при } 8 < x \leq 10; \\ 1 \text{ при } x > 10. \end{cases}}$$

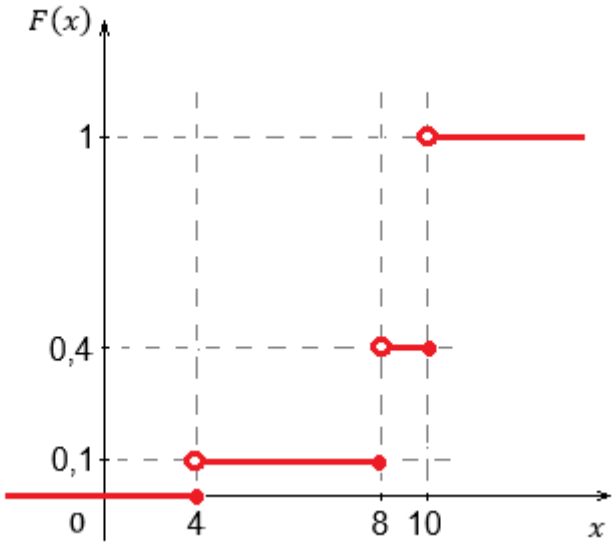

График функции распределения случайной величины U:

ЗАДАЧА 3.3. Производится стрельба из орудия по удаляющейся цели. При первом выстреле вероятность попадания равна 0,8, при каждом следующем выстреле вероятность попадания уменьшается в 2 раза. Случайная величина X - число попаданий в цель при трех выстрелах. Составить закон распределения случайной величины X. Вычислить математическое ожидание, среднее квадратическое отклонение случайное величины X. Составить функцию распределения случайной величины X. Нарисовать графики полигона распределения вероятностей и функции распределения случайной величины X.

Решение.

Возможные значения случайной величины X – число попаданий в цель пи трех выстрелах – равна:

0 (стрелок три раза промахнулся);

1 (стрелок один раз попал в цель и два раза промахнулся);

2 (стрелок два раза попал в цель и один раз промахнулся);

3 (стрелок три раза попал в цель).

Пусть A – событие, стрелок попал в цель, тогда $\overline{A}$ – событие, стрелок промахнулся.

Учитывая, что при первом выстреле вероятность попадания равна 0,8, при каждом

следующем выстреле вероятность попадания уменьшается в 2 раза, вычислим вероятности соответствующих выигрышей:

$$P(X=0)=P(\overline{A}\cdot\overline{A}\cdot\overline{A})=P(\overline{A})\cdot P_{\overline{A}}(\overline{A})\cdot P_{\overline{A}\cdot\overline{A}}(\overline{A})=(1-0{,}8)\cdot\left(1-\frac{0{,}8}{2}\right)\cdot\left(1-\frac{0{,}8}{4}\right)=0{,}2\cdot 0{,}6\cdot 0{,}8=0{,}096;$$

$$P(X=2)=P(A\cdot A\cdot\overline{A}+A\cdot\overline{A}\cdot A+\overline{A}\cdot A\cdot A)=P(A\cdot A\cdot\overline{A})+P(A\cdot\overline{A}\cdot A)+P(\overline{A}\cdot A\cdot A)=P(A)\cdot P_A(A)\cdot P_{A\cdot A}(\overline{A})+P(A)\cdot P_A(\overline{A})\cdot P_{A\cdot\overline{A}}(A)+P(\overline{A})\cdot P_{\overline{A}}(A)\cdot P_{\overline{A}\cdot A}(A)=0{,}8\cdot\frac{0{,}8}{2}\cdot\left(1-\frac{0{,}8}{4}\right)+0{,}8\cdot\left(1-\frac{0{,}8}{2}\right)\cdot\frac{0{,}8}{4}+(1-0{,}8)\cdot\frac{0{,}8}{2}\cdot\frac{0{,}8}{4}=0{,}8\cdot 0{,}4\cdot 0{,}8+0{,}8\cdot 0{,}6\cdot 0{,}2+0{,}2\cdot 0{,}4\cdot 0{,}2=0{,}368;$$

$$P(X=3)=P(A\cdot A\cdot A)=P(A)\cdot P_A(A)\cdot P_{A\cdot A}(A)=0{,}8\cdot\frac{0{,}8}{2}\cdot\frac{0{,}8}{4}=0{,}8\cdot 0{,}4\cdot 0{,}2=0{,}064;$$

$$P(X=1)=1-\big(P(X=0)+P(X=2)+P(X=3)\big)=1-(0{,}096+0{,}368+0{,}064)=0{,}472.$$

Таким образом, получаем следующий **закон распределения вероятностей**:

$\boldsymbol{X}$:	$\boldsymbol{x_i}$	**0**	**1**	**2**	**3**
	$\boldsymbol{p_i}$	**0,096**	**0,472**	**0,368**	**0,064**

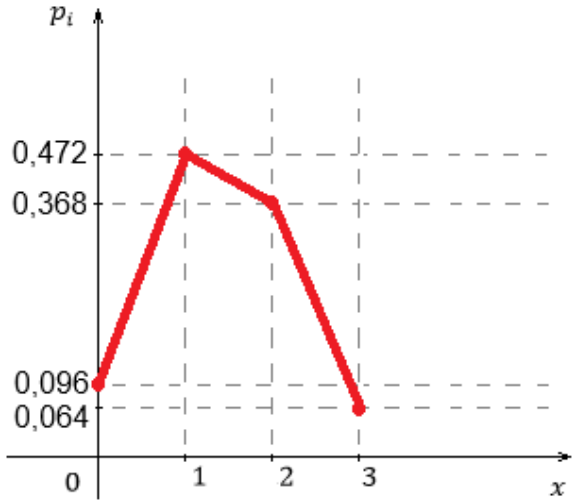

Полигон распределения вероятностей случайной величины X:

Перейдем к вычислению **характеристик**:

$$\boldsymbol{M(X)=0\cdot 0{,}096+1\cdot 0{,}472+2\cdot 0{,}368+3\cdot 0{,}064=1{,}4,}$$

$$M(X^2)=0^2\cdot 0{,}096+1^2\cdot 0{,}472+2^2\cdot 0{,}368+3^2\cdot 0{,}064=2{,}52,$$

$$D(X)=M(X^2)-\big(M(X)\big)^2=2{,}52-1{,}4^2=0{,}56,$$

$$\boldsymbol{\sigma=\sqrt{0{,}56}\approx 0{,}75.}$$

Перейдем к функции распределения случайной величины X: $F(x)=P(X<x)$:

если $x\le 0$, то, очевидно, $F(x)=P(X<0)=0$;

если $0<x\le 1$, то $F(x)=P(X<1)=P(X=0)=0{,}096$;

если $1<x\le 2$, то $F(x)=P(X<2)=P(X=0)+P(X=1)=0{,}096+0{,}472=0{,}568$;

если $2<x\le 3$, то $F(x)=P(X<3)=\big(P(X=0)+P(X=1)\big)+P(X=2)=0{,}568+0{,}368=0{,}936$;

если $x>3$, то $F(x)=P(X<x)=\big(P(X=0)+P(X=1)+P(X=2)\big)+P(X=3)=0{,}936+0{,}064=1$.

Таким образом, получили следующую **функцию распределения** случайной величины X:

$$F(x)=\begin{cases}0 \text{ при } x\le 0;\\ 0{,}096 \text{ при } 0<x\le 1;\\ 0{,}568 \text{ при } 1<x\le 2;\\ 0{,}936 \text{ при } 2<x\le 3;\\ 1 \text{ при } x>3.\end{cases}$$

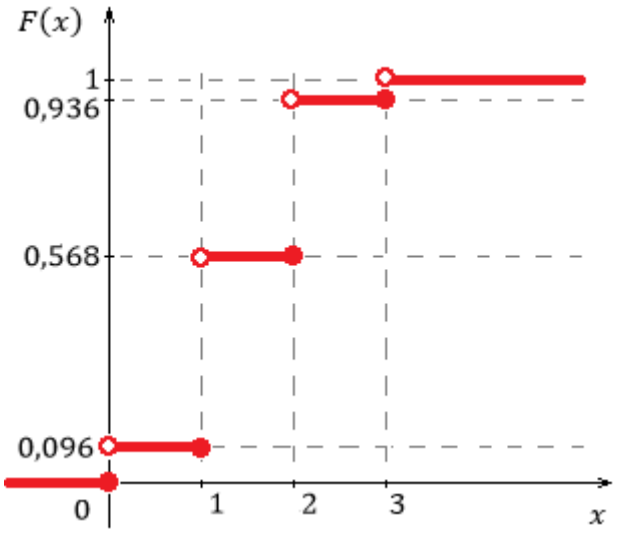

График функции распределения случайной величины X:

<u>Вариационный ряд и его характеристики / Динамический ряд, его сглаживание и проверка стационарности</u>

ЗАДАЧА 4.1. Проводились наблюдения над числом X оценок полученных на экзамене по математике в течение часа. Получены следующие результаты:

3; 4; 3; 5; 4; 2; 2; 4; 4; 3;
5; 2; 4; 5; 4; 3; 4; 3; 3; 4;
4; 2; 2; 5; 5; 4; 5; 2; 3; 4;
4; 3; 4; 5; 2; 5; 2; 4; 3; 3;
4; 2; 4; 4; 5; 4; 3; 5; 3; 5;
4; 4; 5; 4; 4; 5; 4; 5; 4; 5.

а) построить полигон (гистограмму), кумуляту и эмпирическую функцию распределения X;

б) найти среднюю арифметическую $\overline{x}$;

в) найти медиану Me и моду Mo;

г) найти дисперсию s^2, среднее квадратическое отклонение s и коэффициент вариации $\tilde{v}$;

д) найти начальные $\tilde{v}_k$ и центральные $\tilde{\mu}_k$ моменты $(k = 1; 2)$.

Решение.

Варианты (оценки) отличаются друг от друга на постоянную величину (1 балл), поэтому указанный ряд является дискретным.

Заметим, что ряд состоит из следующих оценок: «2», «3», «4» и «5» и среди представленных данных их 6, 11, 9 и 4 соответственно. Составим вариационный ряд:

i	Показатель x_i	Частота, n_i	Частость, $w_i = \frac{n_i}{n}$	Накопленная частота, $n_i^{\text{нак}}$	Накопленная частость, $w_i^{\text{нак}} = \frac{n_i^{\text{нак}}}{n}$
1	2	9	$\frac{9}{60} = 0{,}15$	9	$\frac{9}{60} = 0{,}15$
2	3	12	$\frac{12}{60} = 0{,}2$	9+12=21	$\frac{21}{60} = 0{,}35$
3	4	24	$\frac{24}{60} = 0{,}4$	21+24=45	$\frac{45}{60} = 0{,}75$
4	5	15	$\frac{15}{60} = 0{,}25$	45+15=60	$\frac{60}{60} = 1$
Σ		60	1	-	-

а)

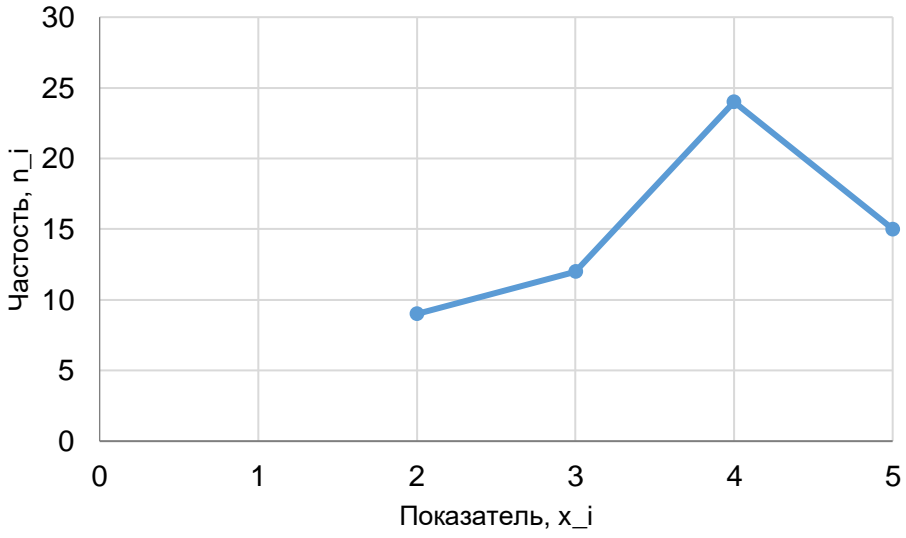

Построим **полигон**:

кумуляту и эмпирическую функцию распределения:

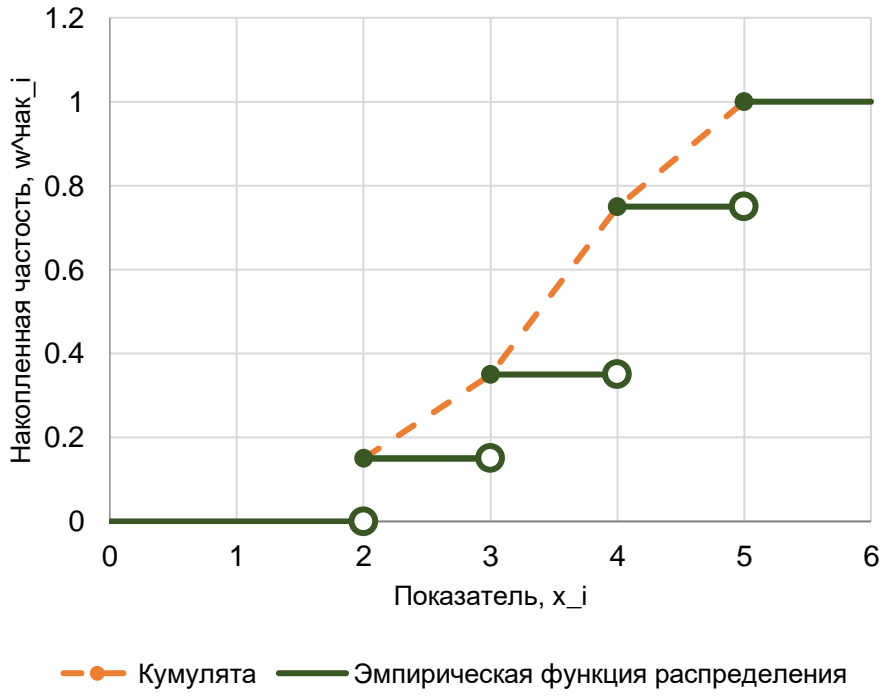

Перейдем к вычислению характеристик.

б) $\overline{x} = \frac{2\cdot 9+3\cdot 12+4\cdot 24+5\cdot 15}{60} = 37,75$;

в) $Me = \frac{x_{30}+x_{31}}{2} = \frac{4+4}{2} = 4$;

$$Mo = 4;$$

г) $s^2 = \frac{(2-3,75)^2\cdot 9+(3-3,75)^2\cdot 12+(4-3,75)^2\cdot 24+(5-3,75)^2\cdot 15}{60} = 0,9875,$

$$s = \sqrt{s^2} = \sqrt{0,9875} \approx 0,994,$$

$$\tilde{v} = \frac{s}{\overline{x}}\cdot 100\% \approx \frac{0,994}{3,75}\cdot 100\% \approx 26,5\%.$$

д) $\tilde{v}_1 = \overline{x} = 3,75,$

$$\tilde{v}_2 = \overline{x^2} = \frac{2^2\cdot 9+3^2\cdot 12+4^2\cdot 24+5^2\cdot 15}{60} = 15,05,$$

$$\tilde{\mu}_1 = 0,$$

$$\tilde{\mu}_2 = s^2 = 0,9875.$$

ЗАДАЧА 4.2. Известны данные о товарных запасах на оптовом складе на начало каждого месяца:

Период	01.01	01.02	01.03	01.04	01.05	01.06
Остаток товаров, млн. руб.	7,5	7,8	8,2	8,0	8,5	8,8

Построить график динамического ряда. Вычислить среднее значение, среднее квадратическое отклонение и выборочный коэффициент корреляции (для лага $\tau = 1$).

Решение.

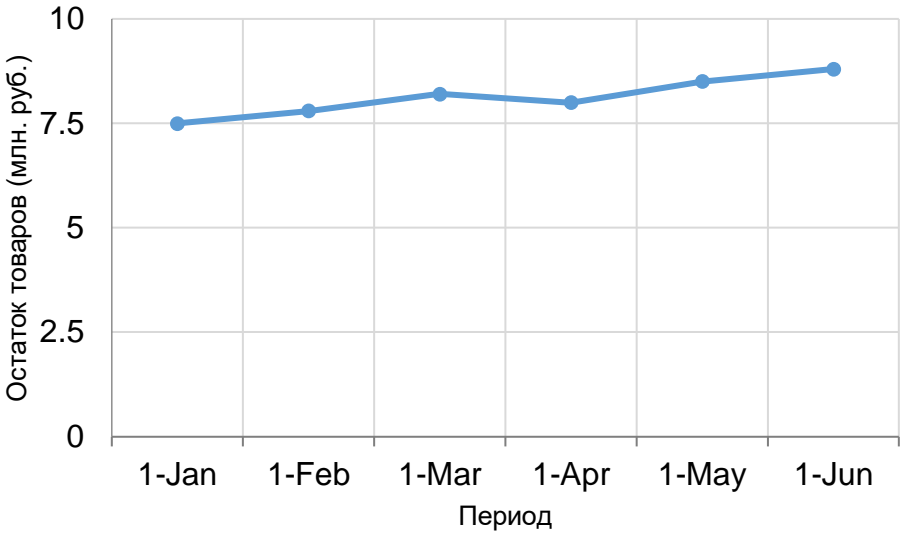

График динамического ряда:

Сначала вычислим **среднее значение и среднее квадратическое отклонение** динамического ряда:

$$\overline{y_t} = \frac{7{,}5+7{,}8+8{,}2+8{,}0+8{,}5+8{,}8}{6} = \frac{48{,}8}{6} \approx \mathbf{8{,}13},$$

$$\overline{y_t^2} = \frac{7{,}5^2+7{,}8^2+8{,}2^2+8{,}0^2+8{,}5^2+8{,}8^2}{6} = \frac{398{,}02}{6},$$

$$\boldsymbol{\sigma} = \sqrt{\boldsymbol{s_t^2}} = \sqrt{\overline{\boldsymbol{y_t^2}} - (\overline{\boldsymbol{y_t}})^2} = \sqrt{\frac{398{,}02}{6} - \left(\frac{48{,}8}{6}\right)^2} = \frac{\sqrt{6{,}68}}{6} \approx \mathbf{0{,}431}.$$

Найдем коэффициент корреляции r_τ временного ряда (для лага $\tau = 1$)

$$r_\tau = \frac{(n-\tau)\sum_{t=1}^{n-\tau} y_t y_{t+\tau} - \sum_{t=1}^{n-\tau} y_t \sum_{t=1}^{n-\tau} y_{t+\tau}}{\sqrt{(n-\tau)\sum_{t=1}^{n-\tau} y_t^2 - \left(\sum_{t=1}^{n-\tau} y_t\right)^2} \cdot \sqrt{(n-\tau)\sum_{t=1}^{n-\tau} y_{t+\tau}^2 - \left(\sum_{t=1}^{n-\tau} y_{t+\tau}\right)^2}}.$$

Составим вспомогательную таблицу:

y_t	7,5	7,8	8,2	8,0	8,5
y_{t+1}	7,8	8,2	8,0	8,5	8,8

Вычислим необходимые суммы:

$$\sum_{t=1}^{6-1=5} y_t = 7{,}5 + 7{,}8 + 8{,}2 + 8{,}0 + 8{,}5 = 40,$$

$$\sum_{t=1}^{6-1=5} y_t^2 = 7{,}5^2 + 7{,}8^2 + 8{,}2^2 + 8{,}0^2 + 8{,}5^2 = 320{,}58,$$

$$\sum_{t=1}^{6-1=5} y_{t+1} = 7{,}8 + 8{,}2 + 8{,}0 + 8{,}5 + 8{,}8 = 41{,}3,$$

$$\sum_{t=1}^{6-1=5} y_{t+1}^2 = 7{,}8^2 + 8{,}2^2 + 8{,}0^2 + 8{,}5^2 + 8{,}8^2 = 341{,}77,$$

$$\sum_{t=1}^{6-1=5} y_t y_{t+1} = 7{,}5 \cdot 7{,}8 + 7{,}8 \cdot 8{,}2 + 8{,}2 \cdot 8{,}0 + 8{,}0 \cdot 8{,}5 + 8{,}5 \cdot 8{,}8 = 330{,}86,$$

$$\boldsymbol{r_1} = \frac{(6-1)\cdot 330{,}86 - 40\cdot 41{,}3}{\sqrt{(6-1)\cdot 320{,}58 - (40)^2} \cdot \sqrt{(6-1)\cdot 341{,}77 - (41{,}3)^2}} \approx \mathbf{0{,}76}.$$

3++

ЛИСТ СОГЛАСОВАНИЙ

РАБОЧАЯ ПРОГРАММА УЧЕБНОЙ ДИСЦИПЛИНЫ

Специальность 33.05.01 Фармация

Дисциплина Б1.О.10 Прикладная биостатистика

Специализация Фармация

Форма обучения очная

Учебный год 2023-2024

Ответственный исполнитель

Доцент кафедры математического и прикладного анализа	_____	А.С. Черникова	__.__.20__

СОГЛАСОВАНО

Куратор ООП по специальности	_____	_____	__.__.20__
Начальник отдела обслуживания ЗНБ	_____	_____	__.__.20__

Программа рекомендована НМС фармацевтического факультета (протокол №__ от __.__.2023),